Subject : دینامیک

Year: ۸۹ Month. ۱۲ Date. ۶

ABADANOMRAN

* دینامیک { ذرات ✓ ← سینماتیک : فقط حرکت را بررسی می کند.
  { اجسام صلب — سینتیک : علاوه بر حرکت، نیرو را هم بررسی می کند.
  (سینماتیک + استاتیک)

- سینماتیک : { حرکت مستقیم الخط
  { حرکت زاویه ای
  { حرکت منحنی الخط در صفحه { مختصات متعامد $(x-y)$
  { مختصات عمودی - مماسی $(n-t)$
  { حرکت منحنی الخط در فضا { مختصات قطبی $(r-\theta)$
  { حرکت نسبی

- سینتیک ← { نیرو و شتاب (قانون دوم نیوتون)
  { کار و انرژی

* حرکت مستقیم الخط : { جابجایی ← s یا x
  { سرعت ← v
  { شتاب ← a

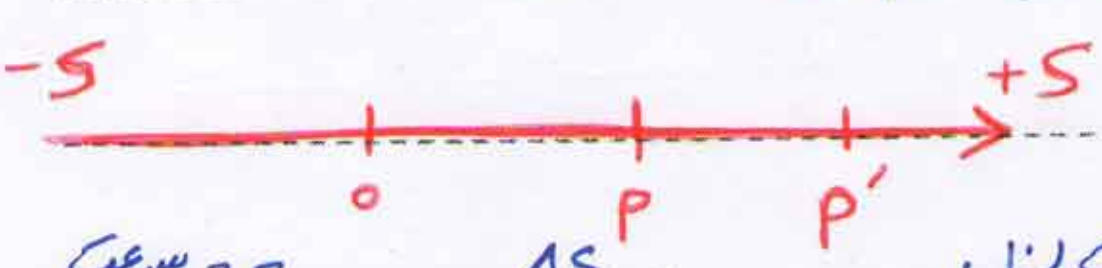

مشتق اول شبت به زمان

سرعت متوسط $V_{ave} = \frac{\Delta s}{\Delta t}$ ⟶ سرعت لحظه ای $V = \lim_{\Delta t \to 0} \frac{\Delta s}{\Delta t} = \frac{ds}{dt} = \dot{s}$

WWW.ABADANOMRAN.COM

Subject : دینامیک

Year: ۸۹ Month. ۱۲ Date. ۶

ABADANOMRAN

$$\boxed{V = \frac{dS}{dt} = \dot{S}}$$ رابطه ①

شتاب متوسط $a_{ave} = \frac{\Delta V}{\Delta t} \longrightarrow$ شتاب لحظه‌ای $a = \lim_{\Delta t \to 0} \frac{\Delta V}{\Delta t} = \frac{dV}{dt} = \dot{V}$

$$\boxed{a = \frac{dV}{dt} = \dot{V}}$$ رابطه ② $$\boxed{a = \frac{d^2S}{dt^2} = \ddot{S}}$$

مشتق دوم نسبت به زمان

① $\longrightarrow dt = \frac{dS}{V}$

② $\longrightarrow dt = \frac{dV}{a}$

$\longrightarrow \frac{dS}{V} = \frac{dV}{a} \longrightarrow V\,dV = a\,dS$

$$\boxed{V\,dV = a\,dS}$$ رابطه ③ $$\boxed{\dot{S}\,d\dot{S} = \ddot{S}\,dS}$$

① $\longrightarrow dS = V\,dt \xrightarrow{\int} \int_{S_1}^{S_2} dS = \int_{t_1}^{t_2} V\,dt \Rightarrow S_2 - S_1 = \Delta S$

$\longrightarrow \Delta S = \int_{t_1}^{t_2} V\,dt$ یعنی «انتگرال سرعت نسبت به زمان = جابجایی»

② $\longrightarrow dV = a\,dt \xrightarrow{\int} \int_{V_1}^{V_2} dV = \int_{t_1}^{t_2} a\,dt = V_2 - V_1 = \Delta V$

$\longrightarrow \Delta V = \int_{t_1}^{t_2} a\,dt$ یعنی «انتگرال از شتاب نسبت به زمان = تغییرات سرعت»

WWW.ABADANOMRAN.COM

ABADANOMRAN

$$S \underset{\int}{\overset{d}{\rightleftarrows}} V \underset{\int}{\overset{d}{\rightleftarrows}} a$$

d: مشتق
∫: انتگرال

حرکت مستقیم الخط در چهار حالت وجود دارد:

الف) شتاب ثابت باشد $(a=c)$:

$$(2) \rightarrow dV = a\,dt \xrightarrow{\int} \int_{V_0}^{V} dV = a\int_0^t dt \Rightarrow \boxed{V = V_0 + at}$$

$$(3) \rightarrow V\,dV = a\,ds \xrightarrow{\int} \int_{V_0}^{V} V\,dV = a\int_{S_0}^{S} ds \Rightarrow V^2 - V_0^2 = 2a(S-S_0)$$

$$\boxed{V^2 - V_0^2 = 2a(S-S_0)}$$ رابطه‌ی مستقل از زمان:

$$(1) \rightarrow ds = V\,dt \xrightarrow{\int} \int_{S_0}^{S} ds = \int_0^t (V_0 + at)\,dt \Rightarrow$$

$$\boxed{S = \frac{1}{2}at^2 + V_0 t + S_0}$$

ب) شتاب تابعی از زمان باشد $(a = f(t))$:

$$(2) \rightarrow dV = a\,dt \xrightarrow{\int} \int_{V_0}^{V} dV = \int_0^t f(t)\,dt \Rightarrow$$ V برحسب t بدست می‌آید

$$(1) \rightarrow ds = V\,dt \xrightarrow{\int} \int_{S_0}^{S} ds = \int_0^t dt \rightarrow S = S_0 + \int_0^t t\,V\,dt$$

S برحسب t بدست می‌آید:

$$S = S_0 + \int_0^t V\,dt \qquad V = V_0 + \int_0^t f(t)\,dt$$

WWW.ABADANOMRAN.COM

ج - شتاب تابعی از سرعت باشد $(a = f(v))$

(۲) $dv = a\,dt \xrightarrow[a=f(v)]{\int} \int_{v_0}^{v} \frac{dv}{f(v)} = \int_0^t dt \Rightarrow t = \int_{v_0}^{v} \frac{dv}{f(v)}$

$\longrightarrow$ t برحسب v بدست می آید $\longrightarrow$ v برحسب t بدست می آید

(۱) $\rightarrow ds = v\,dt \xrightarrow{\int} \int_{s_0}^{s} ds = \int_0^t v\,dt \Rightarrow s = s_0 + \int_0^t v\,dt \rightarrow$ s برحسب t بدست می آید

- $\rightarrow$ شتاب تابعی از جابجایی باشد $(a = f(s))$:

(۳) $\rightarrow v\,dv = a\,ds \xrightarrow[a=f(s)]{\int} \int_{v_0}^{v} v\,dv = \int_{s_0}^{s} f(s)\,ds \Rightarrow v^2 = v_0^2 + 2\int_{s_0}^{s} f(s)\,ds$

سرعت تابعی از s بدست می آید $v = g(s)$

(۱) $\rightarrow ds = v\,dt \xrightarrow[v=g(s)]{\int} \int_{s_0}^{s} \frac{ds}{g(s)} = \int_0^t dt \longrightarrow t = \int_{s_0}^{s} \frac{ds}{g(s)} \longrightarrow$

$\rightarrow$ سرعت می آید «s و v برحسب t» و «t برحسب s» $\rightarrow$

مثال شتاب ذره ای با رابطه $[a = 6\,(\frac{m}{s^2})]$ توصیف می شود، با این اطلاع که در $[t = 0] \leftarrow [x = -32\,(m)]$ و در $[t = 2\,(s)] \leftarrow [v = -6\,(\frac{m}{s})]$ باشد، سرعت، مکان و مسافت کل پیموده شده را در $[t = 5\,(s)]$ تعیین کنید.

سرعت اولیه : $v = at + v_0 \longrightarrow -6 = 6 \times 2 + v_0 \rightarrow v_0 = -18\,(\frac{m}{s})$

سرعت در $t = 5(s)$: $\hookrightarrow v(t=5\,(s)) = 6 \times 5 - 18 = 12\,(\frac{m}{s})$

$$X_{(t=5)} = \frac{1}{2}at^2 + V_0 t + X_0 = \frac{1}{2}\times 6\times 5^2 + -18\times 5 + X_0 (-32)$$

$$\rightarrow \boxed{X = -47 \ m}$$ مکان ذره

$$V = at + V_0 \rightarrow V = 6t - 18 \xrightarrow{V=0} \boxed{t = 3 \ (s)}$$

چون حرکت رفت و برگشتی داریم باید زمان برگشت ذره ($V=0$) را بیابیم:

$$X_{\text{کل}} = \left|X_{(t=5)} - X_{(t=3)}\right| + \left|X_{(t=3)} - X_{(t=0)}\right|$$

مسافت کل

$$X_{(t=3)} = \frac{1}{2}\times 6\times 3^2 + (-18)\times 3 + (-32) = -59 \ (m)$$

$$X_{\text{کل}} = \left|(-47) - (-59)\right| + \left|(-59) - (-32)\right|$$

$$= 12 + 27 = 39 \ (m)$$

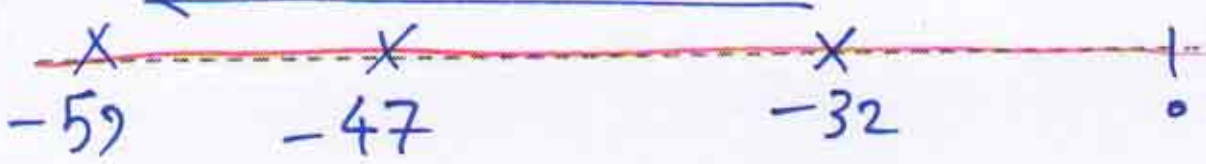

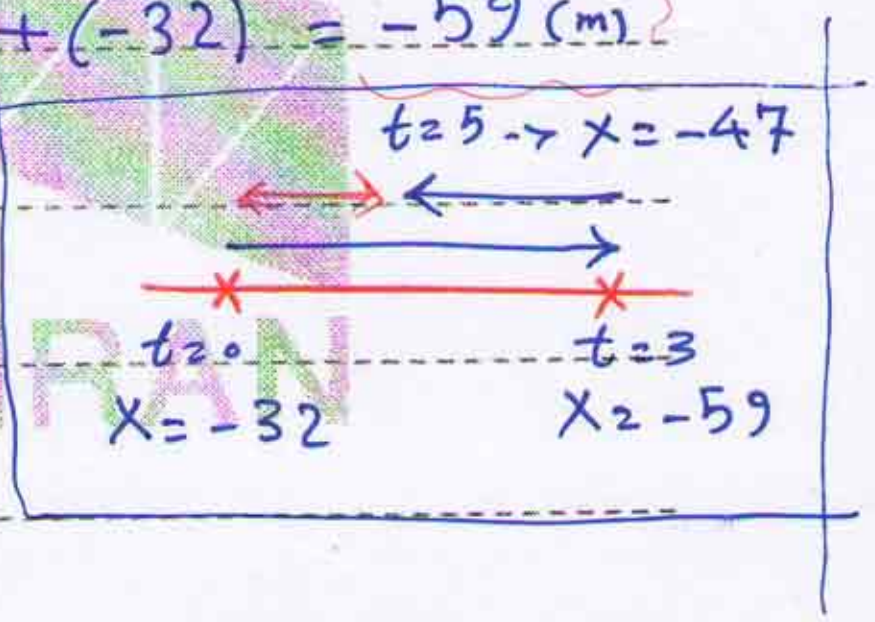

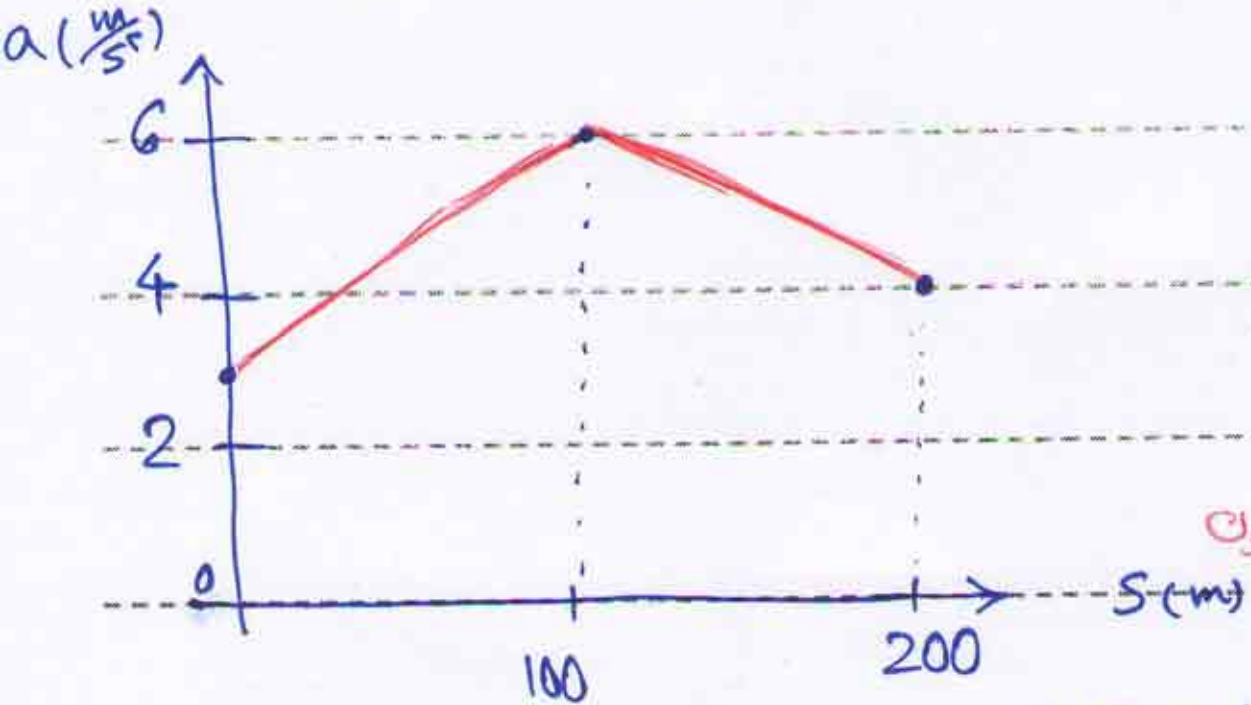

مثال- موتورسیکلتی با شتاب اولیه‌ی $3\left(\frac{m}{s^2}\right)$ از حال سکون به راه می‌افتد. در شکل زیر، نمودار تغییرات شتاب موتورسیکلت را در مقابل جابجایی آن نشان داده‌ایم، سرعت موتورسیکلت در $S = 200 \ (m)$ چقدر است؟ و مقدار $\left(\frac{dV}{dS}\right)$ در این نقطه چقدر است؟

ABADANOMRAN

طبق حالت چهارم :

$$v\,dv = a\,ds$$

$$\rightarrow \int_0^{v} v\,dv = \int_0^{200} a\,ds$$

به شروع از سکون

سطح زیر منحنی (a-S) برابر است با

$$\Rightarrow \frac{v^2}{2} = \int_0^{200} a\,ds \rightarrow \frac{v^2}{2} = \frac{4+6}{2}\times 100 + \frac{6+3}{2}\times 100 = 950$$

$$\rightarrow v^2 = 2\times 950 \rightarrow v = 43.59 \ (m/s)$$

$$v\,dv = a\,ds \longrightarrow \frac{dv}{ds} = \frac{a}{v} = \frac{4}{43.59} = 0.092$$

مشتق

ABADANOMRAN

مثال: داده های تجربی نشان می دهد سرعت جریان هوا در جلوی دریچه ی یک دستگاه هواساز با رابطه ی $\left[v = \frac{0.18\,v_0}{x}\right]$ توصیف می شود که v_0 سرعت اولیه ی خروج هوا است، برای $\left[v_0 = 3.6\ (m/s)\right]$: الف) شتاب هوا در $\left[x = 2\ (m)\right]$ چقدر است؟ ب) چه مدت طول می کشد تا هوا از $\left[x = 1\ (m)\right]$ به $\left[x = 3\ (m)\right]$ برسد؟

$$v = \frac{0.18\times 3.6}{x} = \frac{0.648}{x}$$

حل

الف) $$a = \frac{dv}{dt} = \frac{d}{dt}\left(\frac{0.648}{x}\right) = \frac{-0.648\times \dot{x}}{x^2} = \frac{-0.648\,v}{x^2}$$

$\dot{x} \rightarrow \frac{dx}{dt}$

WWW.ABADANOMRAN.COM

$$\rightarrow a = \frac{-0.648\left(\frac{0.648}{x}\right)}{x^2} \Rightarrow a = \frac{-0.42}{x^3}$$

$$\rightarrow a \xrightarrow{x=2m} \boxed{a = -0.0525\ (m/s^2)}$$

ب) $v = \frac{dx}{dt} \Rightarrow \frac{0.648}{x} = \frac{dx}{dt} \Rightarrow x\,dx = 0.648\,dt \xrightarrow{\int}$ انتگرال

$$\Rightarrow \int_1^3 x\,dx = \int_0^t 0.648\,dt \rightarrow \frac{x^2}{2}\Big|_1^3 = 0.648\,t$$

$$\rightarrow \left(\frac{9}{2} - \frac{1}{2}\right) = 0.648\,t \rightarrow \boxed{t = 6.17\ (s)}$$

مثال: چتربازی که با سرعت $200\ km/h$ در حال سقوط آزاد است چترش را در ارتفاع 600 متری باز می‌کند، سپس در پی شتاب کندکننده‌ی ثابت با آهنگ ثابت $50\ km/h$ از $586\ m$ تا $30\ m$ پایین می‌آید، در اینجا با چترش مانور می‌دهد تا سرعت فرودش را کم کند و در نهایت با سرعت ناچیزی فرود می‌آید؛

الف) شتاب کندکننده چقدر است؟ ب) پس از باز کردن چتر چه مدت طول می‌کشد تا چتربازبه زمین برسد؟

تبدیل km/h به m/s:

$$\frac{200}{3.6} = 55.56\ m/s$$

$$\frac{50}{3.6} = 13.89\ m/s$$

$$v^2 - v_0^2 = 2a\Delta x$$

$$(13.89)^2 - (55.56)^2 = 2 \times a \times (\underbrace{600 - 586}_{14})$$

الف $\rightarrow \boxed{a = -103.36\ m/s^2}$

ب) $v = at_1 + v_0 \rightarrow 13.89 = -103.36\,(t_1) + 55.56 \rightarrow \boxed{t_1 = 0.403\ (s)}$

از 600 متر تا 586 متر شتاب ثابت بود

Subject : دینامیک

Year: ۸۹ Month. ۱۲ Date. ۶

$\Delta x = v t_2 \rightarrow (586 - 30) = 13.89 \times t_2$

$\rightarrow \boxed{t_2 = 40.022 \ (s)}$ حرکت با آهنگ ثابت

$v^2 - v_0^2 = 2a\Delta x \rightarrow 0^2 - (13.89^2) = 2 \times a \times 30$

$\rightarrow \boxed{a = -3.216 \ m/s^2} \rightarrow v = a t_3 + v_0$

$\rightarrow 0 = 13.89 + -3.216 \times t_3 \rightarrow \boxed{t_3 = 4.32 \ (s)}$

$\rightarrow t_{کل} = t_1 + t_2 + t_3 \Rightarrow \boxed{t_T = 44.75 \ (s)}$ زمان کل

ABADANOMRAN

WWW.ABADANOMRAN.COM

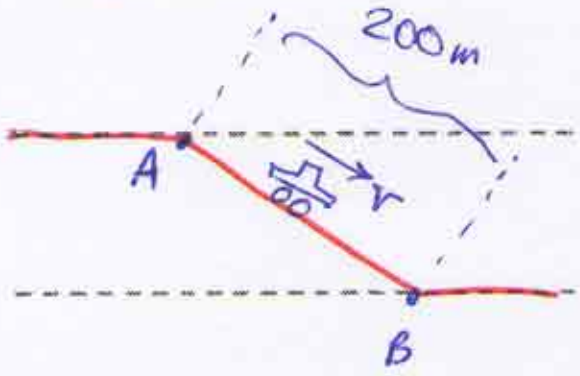

مثال اتومبیل شکل زیر از نقطه‌ی A در حال سقوط است، راننده ترمز را رها می‌کند و اتومبیل با شتاب ثابت a از سطح شیبدار پایین می‌آید، سرعت اتومبیل در نقطه B در پایین سطح شیبدار چقدر خواهد بود؟

$$a = 0.981 - 0.013\,v^2$$

$$v\,dv = a\,ds \rightarrow \int_0^{v_B} \frac{v\,dv}{0.981 - 0.13v^2} = \int_0^{200} ds$$

$$0.981 - 0.13v^2 = u$$
$$-0.026\,v\,dv = du$$

$$\Rightarrow -\frac{1}{0.026}\int \frac{du}{u} = 200$$

$$\Rightarrow -\frac{1}{0.026}\ln(0.981 - 0.013\,v^2)\Big|_0^{v_B} = 200$$

$$\Rightarrow -\frac{1}{0.026}\left[\ln(0.981 - 0.013\,v_B^2) - \ln(0.981)\right] = 200$$

$$\xrightarrow{\ln a - \ln b = \ln\frac{a}{b}} \ln\left(\frac{0.981 - 0.013\,v_B^2}{0.981}\right) = -5.2$$

$$\xrightarrow{\ln a = b \rightarrow a = e^b} (0.981 - 0.013\,v_B^2) = 0.981 \times e^{-5.2} \Rightarrow \boxed{v_B = 8.66\ m/s}$$

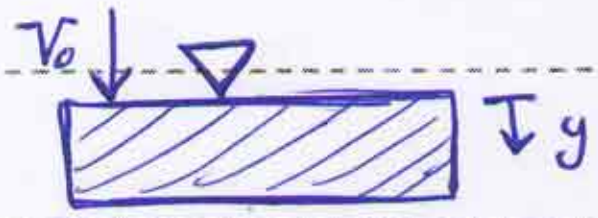

مثال مخروطی که در شکل نشان داده شده است پس از سقوط با سرعت v_0 به جسمی برخورد می‌کند و در آن فرو می‌رود، شتاب مخروط پس از برخورد با رابطه‌ی زیر بیان می‌شود، در این رابطه c یک مقدار ثابت مثبت و y عمق نفوذ است، ثابت c را برحسب حداکثر عمق نفوذ (y_m) که قابل اندازه‌گیری است، بدست آورید.

$$\boxed{a = g - c\,y^2}$$

$$v\,dv = a\,ds \Rightarrow \int_{v_0}^{0} v\,dv = \int_0^{y_m} (g - c\,y^2)\,dy$$

$$\Rightarrow \left(\frac{v^2}{2}\right)\Big|_{v_0}^{0} = \left(g\,y - \frac{c\,y^3}{3}\right)\Big|_0^{y_m}$$

$$\Rightarrow \frac{-V_0^2}{2} = gy_m - \frac{c\,y_m^3}{3} \Rightarrow c = \frac{3}{y_m^3}\left(gy_m + \frac{V_0^2}{2}\right)$$

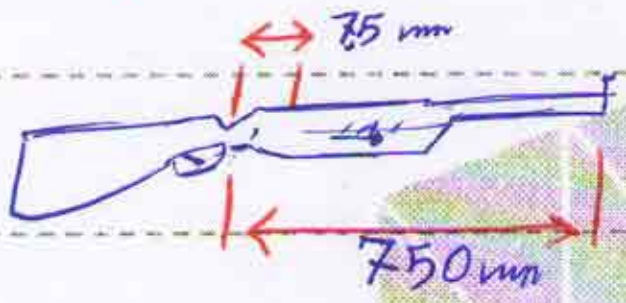

مثال فشار گاز پشت فشنگ در تفنگ با تقریب خوبی به صورت خطی متناسب است با عکس مسافتی که فشنگ در لوله تفنگ طی می‌کند، لذا شتاب فشنگ را می‌توان به صورت $a = \frac{K}{x}$ نوشت که در آن K ثابت است. اگر فشنگ از حالت سکون شروع به حرکت نموده و سرعت خروج آن از دهانه‌ی لوله به طول 750 میلی‌متر برابر با $600\ \frac{m}{s}$ باشد، شتاب فشنگ را در نیمه‌ی طول لوله $(x = 375\ mm)$ تعیین کنید؟ $\boxed{x = 7.5\ mm}$

$$V\,dv = a\,ds \rightarrow \int_0^{600} v\,dv = \int_{0.0075}^{0.75} \frac{K}{x}\,dx$$

$$\Rightarrow \left(\frac{V^2}{2}\right)\Big|_0^{600} = K \times \ln x \Big|_{0.0075}^{0.75} \Rightarrow \boxed{K = 39086.5}$$

$$a = \frac{K}{x} = \frac{39086.5}{0.375} \xrightarrow{\text{وسط لوله}} \boxed{a = 104230.7\ \left(\frac{m}{s^2}\right)}$$

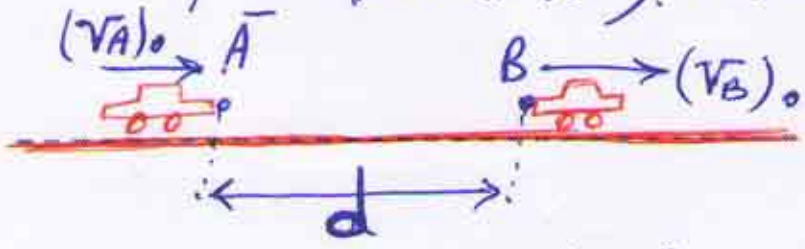

مثال مطابق شکل اتومبیل های A و B به اندازه‌ی $d = 60m$ از هم فاصله دارند و به ترتیب با سرعت های ثابت $[(V_A)_0 = 30\ \frac{km}{h}]$ و $[(V_B)_0 = 24\ \frac{km}{h}]$ روی جاده‌ی یخ زده‌ای در حرکت اند، راننده‌ی A ترمز می‌کند تا با B برخورد نکند، اما 45 ثانیه بعد با آن برخورد می‌کند. الف) شتاب کندشونده‌ی یکنواخت اتومبیل A

ب) سرعت نسبی اتومبیل A نسبت به اتومبیل B در لحظه‌ی برخورد را حساب کنید؟

$$(\Delta x)_B = V_B \times t = \frac{24}{3.6} \times 45 = 300.15\ (m)$$

$$(\Delta x)_A = \frac{1}{2}at^2 + (V_A)_0\,t = \frac{1}{2}(a)(45^2) + \frac{30}{3.6} \times 45$$

$\Rightarrow (\Delta x)_A = 1012.5 \times a + 374.85$

ج الف

$\Delta x_A = \Delta x_B + d \rightarrow 1012.5 \times a + 374.85 = 300.15 + 60 \Rightarrow \boxed{a = -0.0145 \ (m/s^2)}$

$V_A = at + (V_A)_0 = (-0.0145) \times 45 + \frac{30}{3.6} = 7.68 \ (m/s)$ (ب)

$\rightarrow V_B = \frac{24}{3.6} = 6.67 \ (m/s) \rightarrow$ سرعت نسبی برخورد $= \boxed{V_A - V_B = 1.01 \ m/s}$

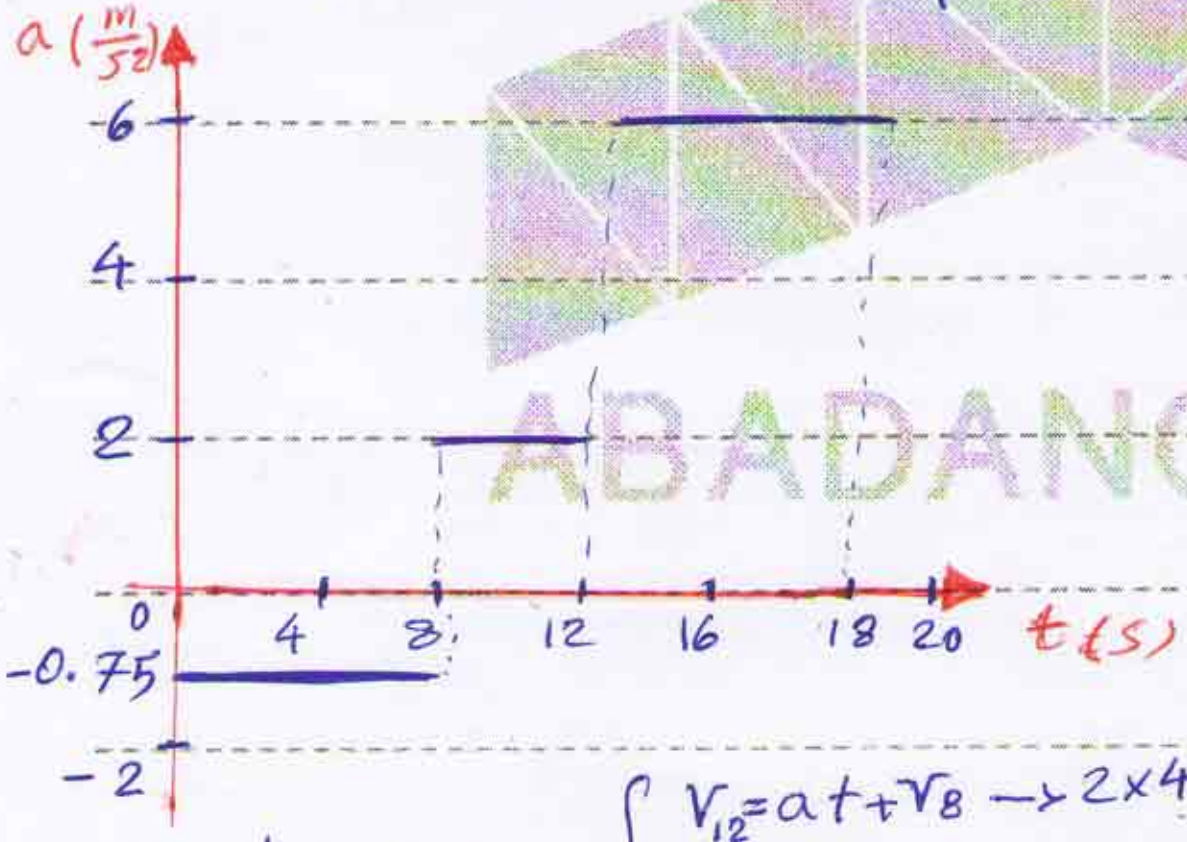

مثال ذره‌ای با شتابی که در شکل زیر نشان داده شده است روی خط راست حرکت می‌کند. سرعت ذره در آغاز حرکت از مبداء برابر با $V_0 = -2 \ \frac{m}{s}$ می‌باشد. الف) منحنی‌های $(V-t)$ و $(x-t)$ را برای $0 < t < 18$ ثانیه رسم کنید، ب) مکان و سرعت ذره و مسافت کل طی شده را در $t = 18 \ s$ تعیین کنید.

$(0 < t < 8) \rightarrow \begin{cases} V_8 = at + V_0 \rightarrow \\ (-0.75) \times 8 + (-2) = \boxed{-8 \ m/s} \end{cases}$

$x_8 = \frac{1}{2}at^2 + V_0 t + x_0 = \frac{1}{2} \times (-0.75) 8^2 + (-2) \times 8 =$

$\rightarrow \boxed{x_8 = -40 \ m}$

$(8 < t < 12) \rightarrow \begin{cases} V_{12} = at + V_8 \rightarrow 2 \times 4 + (-8) = \boxed{0} \\ x_{12} = \frac{1}{2}at^2 + V_8 t + x_8 = \frac{1}{2} \times 2 \times 4^2 + (-8) \times 4 + (-40) = \boxed{-56 \ m} \end{cases}$

$(12 < t < 18) \rightarrow \begin{cases} V_{18} = at + V_{12} = 6 \times 6 + 0 = \boxed{36 \ m/s} \\ x_{18} = \frac{1}{2}at^2 + V_{12} t + x_{12} = \frac{1}{2} \times 6 \times 6^2 + 0 \times 6 + (-56) = \boxed{52 \ m} \end{cases}$

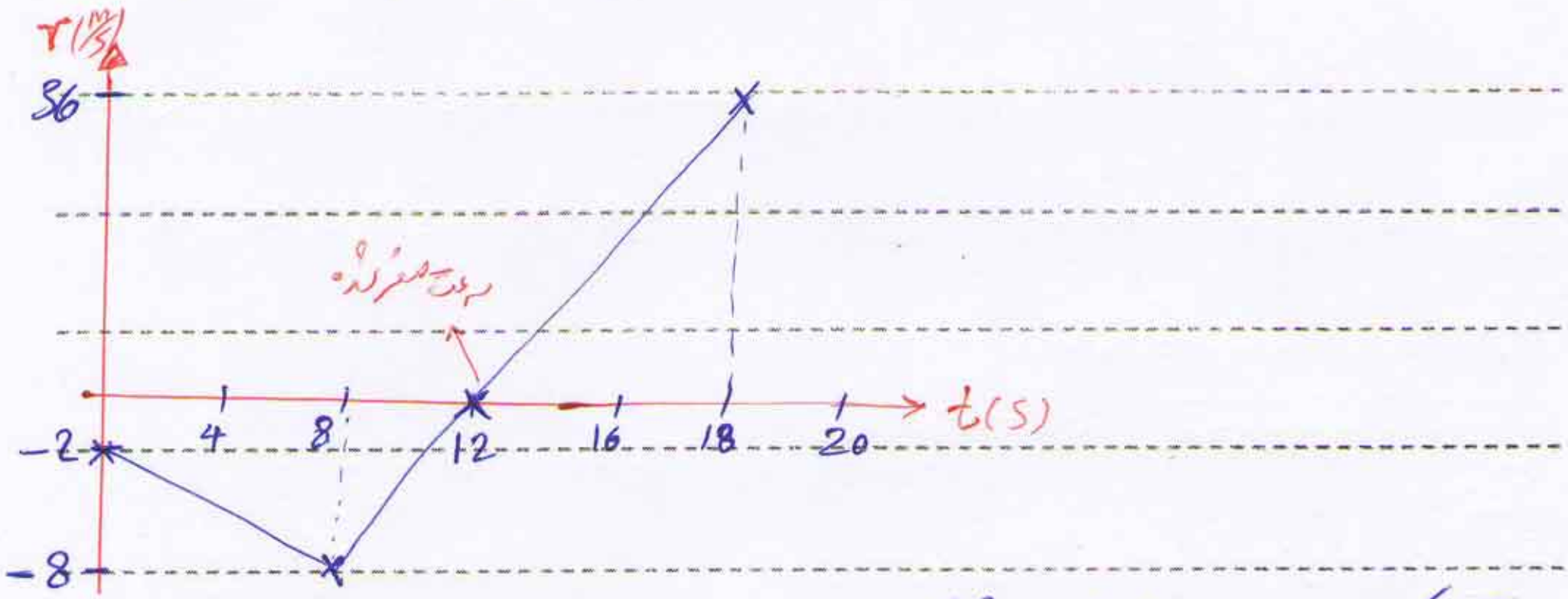

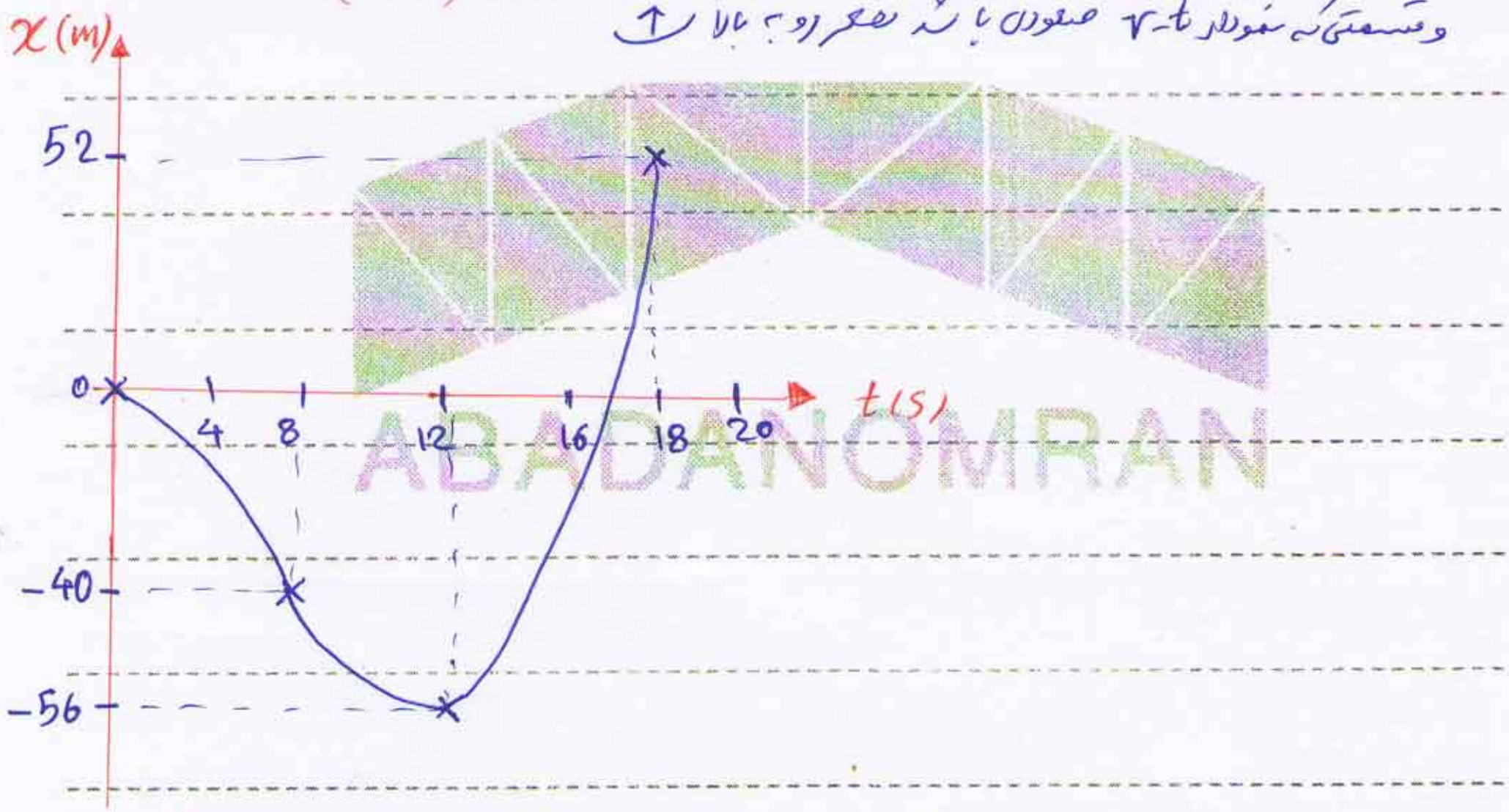

هنگامی که نمودار v-t نزولی باشد تغییر رو به پایین ↓
و هنگامی که نمودار v-t صعودی باشد تغییر رو به بالا ↑
است (x-t)

مسافت کل: $X_{کل} = X_{رفت} + X_{برگشت} \rightarrow X_{کل} = |X_{12} - X_0| + |X_{18} - X_{12}|$

$\rightarrow X_{کل} = |(-56) - 0| + |52 - (-56)|$

$\rightarrow \boxed{X_{کل} = 164\ (m)}$

* حرکت منحنی الخط در صفحه :

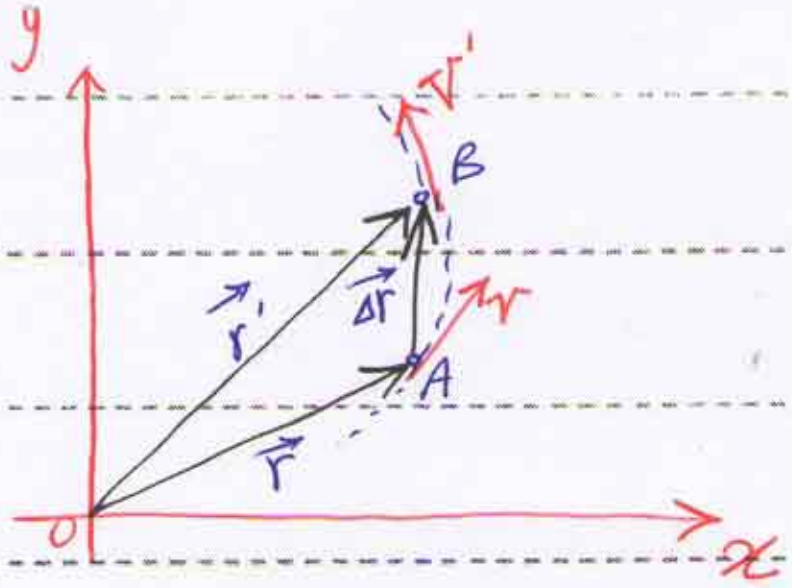

$$\vec{r}' = \vec{r} + \Delta\vec{r}$$

$$\vec{V}_{ave} = \frac{\Delta\vec{r}}{\Delta t}$$ سرعت متوسط

سرعت لحظه‌ای $$V = \lim_{\Delta t \to 0} \frac{\Delta\vec{r}}{\Delta t} = \frac{d\vec{r}}{dt} = \dot{\vec{r}} \longrightarrow \boxed{\vec{V} = \frac{d\vec{r}}{dt} = \dot{\vec{r}}}$$

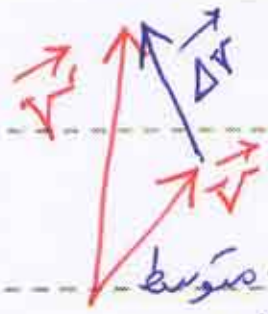

$$\vec{V}' = \vec{V} + \Delta\vec{V}$$

شتاب متوسط ذره $$\vec{a}_{ave} = \frac{\Delta\vec{V}}{\Delta t} \longrightarrow$$ شتاب لحظه‌ای $$\vec{a} = \lim_{\Delta t \to 0} \frac{\Delta\vec{V}}{\Delta t} = \frac{d\vec{V}}{dt} = \dot{\vec{V}} = \ddot{\vec{r}}$$

$$\boxed{\vec{a} = \frac{d\vec{V}}{dt} = \dot{\vec{V}} = \ddot{\vec{r}}}$$

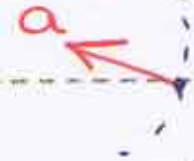

* نکته : در حرکت منحنی الخط جهت سرعت همواره بر مسیر حرکت است و جهت شتاب رو به داخل منحنی است.

* سیستم های مختصات مورد استفاده در حرکت منحنی الخط :

1. دستگاه مختصات متعامد $(x-y)$
2. دستگاه مختصات عمودی - مماسی $(n-t)$
3. دستگاه مختصات قطبی $(r-\theta)$

دستگاه مختصات متعامد

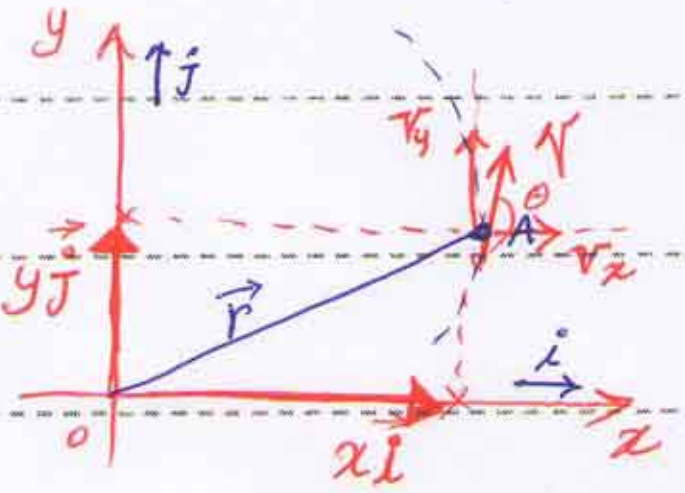

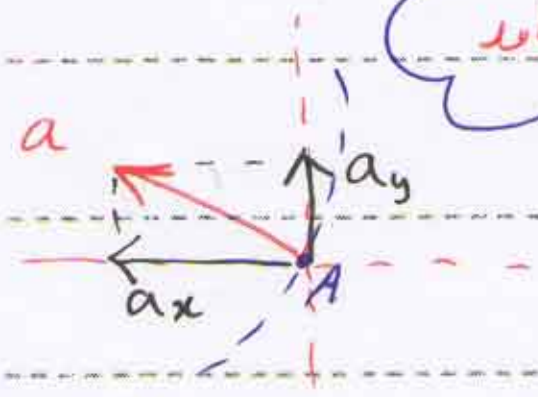

$\vec{r} = x\vec{i} + y\vec{j} \longrightarrow \vec{V} = \dot{\vec{r}} = \dot{x}\vec{i} + \dot{y}\vec{j}$

$* \begin{cases} V_x = \dot{x} \\ V_y = \dot{y} \end{cases}$

$\vec{a} = \ddot{\vec{r}} = \dot{\vec{V}} = \ddot{x}\vec{i} + \ddot{y}\vec{j}$

$* \begin{cases} a_x = \ddot{x} \\ a_y = \ddot{y} \end{cases}$

$|\vec{V}| = V = \sqrt{(V_x)^2 + (V_y)^2}$

$|\vec{a}| = a = \sqrt{(a_x)^2 + (a_y)^2}$ $\qquad tg\,\theta = \dfrac{V_y}{V_x}$

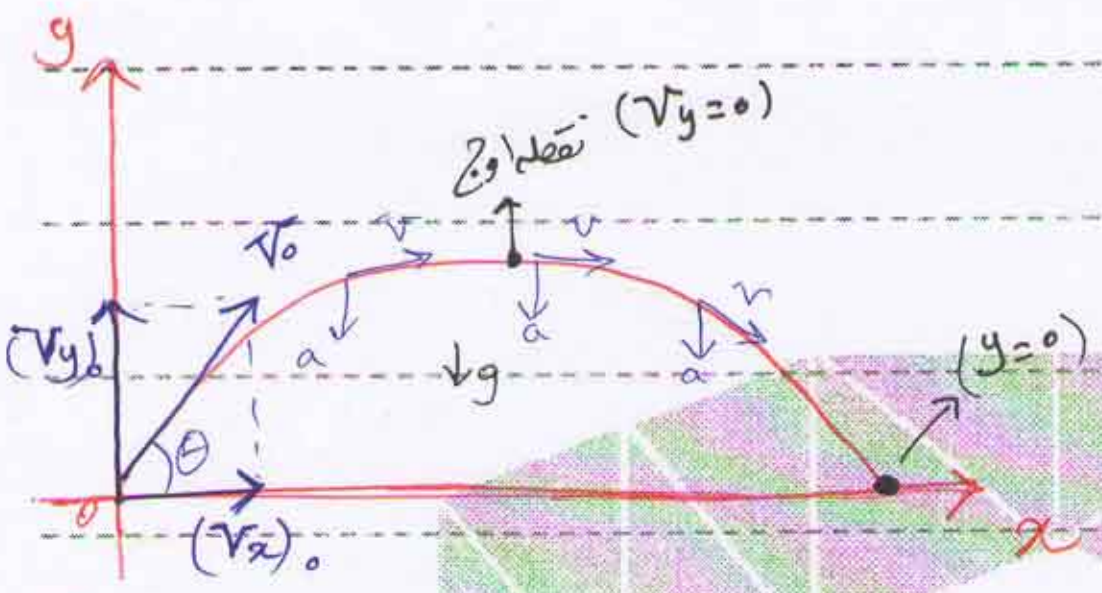

* حرکت پرتابه

$\begin{cases} (V_x)_0 = V_0 \cos\theta \\ (V_y)_0 = V_0 \sin\theta \end{cases}$

$\begin{cases} a_x = 0 \\ a_y = -g \end{cases}$

برای حرکت پرتابه

$\begin{cases} V = at + V_0 \\ S = S_0 + \frac{1}{2}at^2 + V_0 t \\ V^2 - V_0^2 = 2a(S - S_0) \end{cases}$

$\begin{cases} V_x = (V_x)_0 \;,\; V_y = -gt + (V_y)_0 \\ x = (V_x)_0 t \;,\; y = -\frac{1}{2}gt^2 + (V_y)_0 t \\ V_y^2 - (V_y)_0^2 = -2gy \end{cases}$

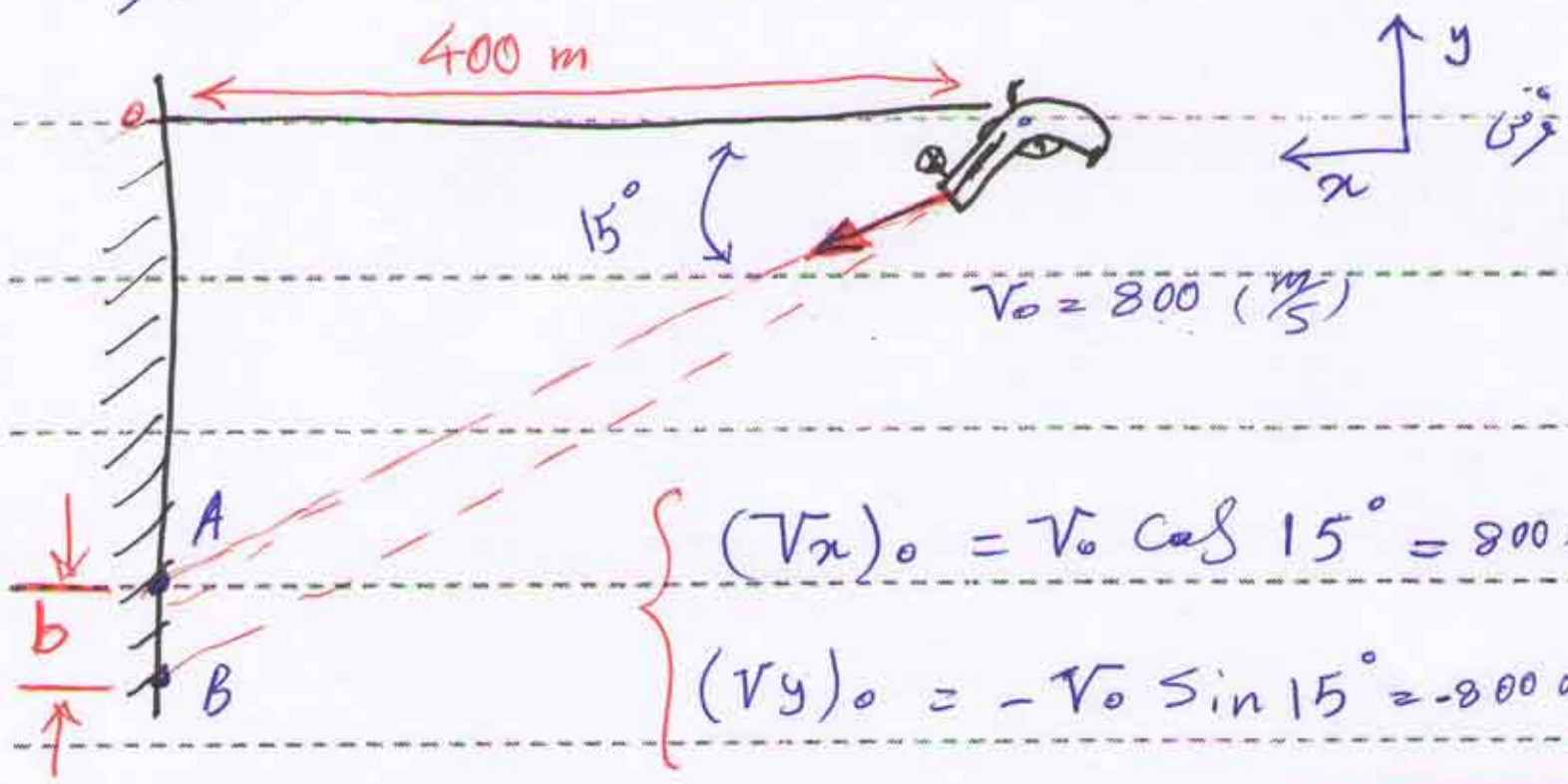

مثال تفنگی را مطابق شکل به طرف نقطه‌ی A نشانه گیری و شلیک می‌کند گلوله به نقطه‌ی B برخورد می‌کند، فاصله‌ی قائم بین این دو نقطه (b) را بدست آورید، سرعت شلیک گلوله $800\ m/s$ است.

$$\begin{cases} (V_x)_0 = V_0 \cos 15^\circ = 800 \times \cos 15^\circ = \boxed{772.74\ m/s} \\ (V_y)_0 = -V_0 \sin 15^\circ = -800 \times \sin 15^\circ = \boxed{-207\ m/s} \end{cases}$$

$$x = (V_x)_0 t \Rightarrow 400 = 772.74 \times t \Rightarrow \boxed{t = 0.518\ (s)}$$

$$y = OB = -\frac{1}{2} g t^2 + (V_y)_0 t = -\frac{1}{2}(9.81)(0.158) + (-207.06) \times 0.518$$

$$\longrightarrow \boxed{OB = -108.57\ m}$$

$$tg\, 15^\circ = \frac{OA}{400} \rightarrow OA = 400 \times tg\, 15^\circ \rightarrow \boxed{OA = 107.18\ (m)}$$

$$b = OB - OA = 108.57 - 107.18 = 1.39\ (m)$$

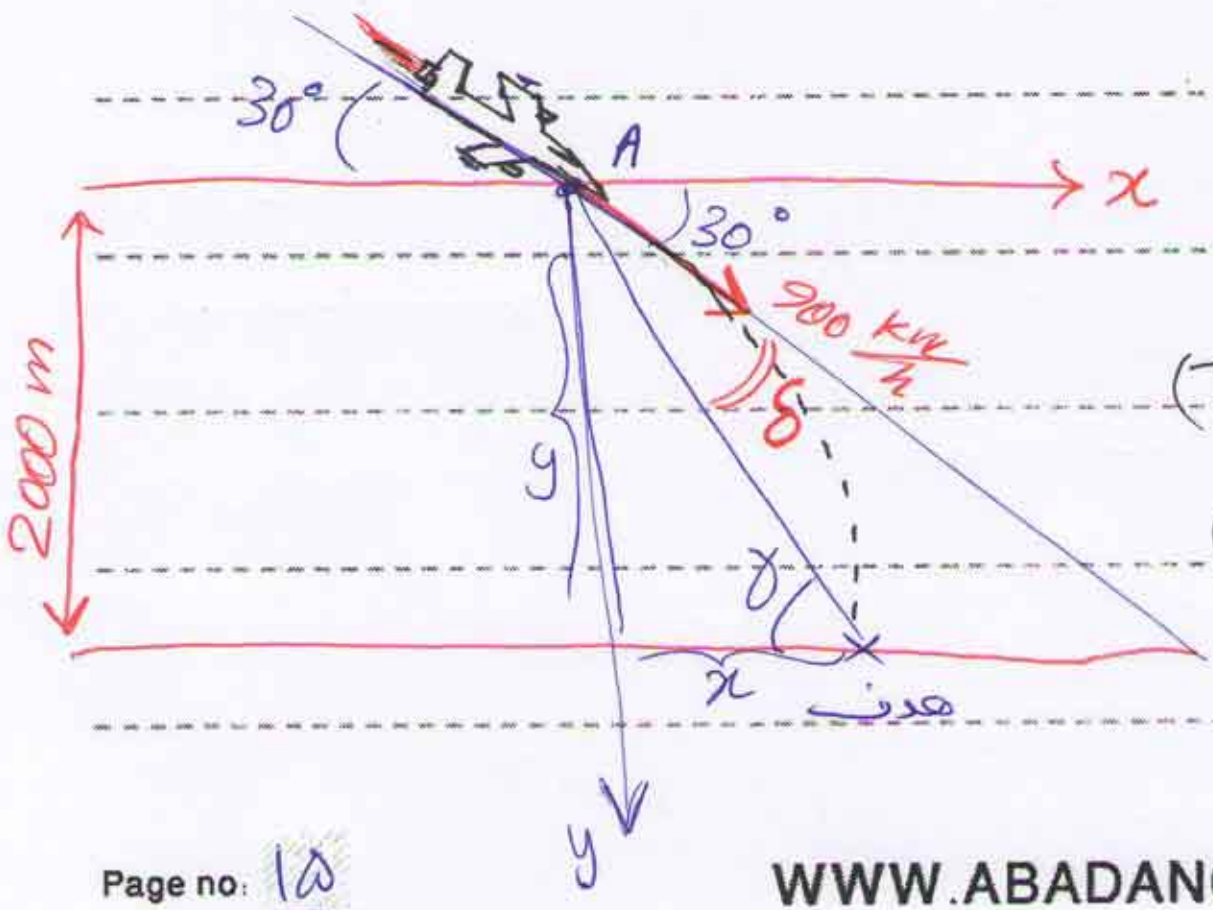

مثال: هواپیمایی با سرعت 900 کیلومتر بر ساعت و با زاویه‌ی $\theta = 30^\circ$ شیرجه زده و می‌خواهد هدف را بمباران کند، زاویه‌ی خط دید و هدف فرضی (زاویه‌ی δ) چقدر باید باشد؟

$$V_0 = 900 = \frac{900}{3.6} = 250\ m/s$$

$$(V_x)_0 = V_0 \cos 30^\circ = 216.5\ m/s$$

$$(V_y)_0 = V_0 \sin 30^\circ = 125\ m/s$$

$$\begin{cases} a_x = 0 \\ a_y = g = 9.81 \end{cases}$$

$y = \frac{1}{2} g t^2 + (V_y)_0 \, t \rightarrow 2000 = \frac{1}{2}(9.81) \times t^2 + 125 \times t$

$\rightarrow 9.81 \times t^2 + 250t - 4000 = 0 \rightarrow t = \frac{-250 \pm \sqrt{(250)^2 - 4 \times (9.81) \times (-4000)}}{2 \times 9.81}$

$\rightarrow t = 11.13 \ (s)$

$x = (V_x)_0 \, t = 216.5 \times 11.13 = 2410 \ (m)$

$tg(\gamma) = \frac{y}{x} = \frac{2000}{2410} \rightarrow \gamma = 39.7^\circ$

$\gamma = \delta + 30 \rightarrow \delta = \gamma - 30 = 39.7^\circ - 30 \rightarrow \delta = 9.7^\circ$

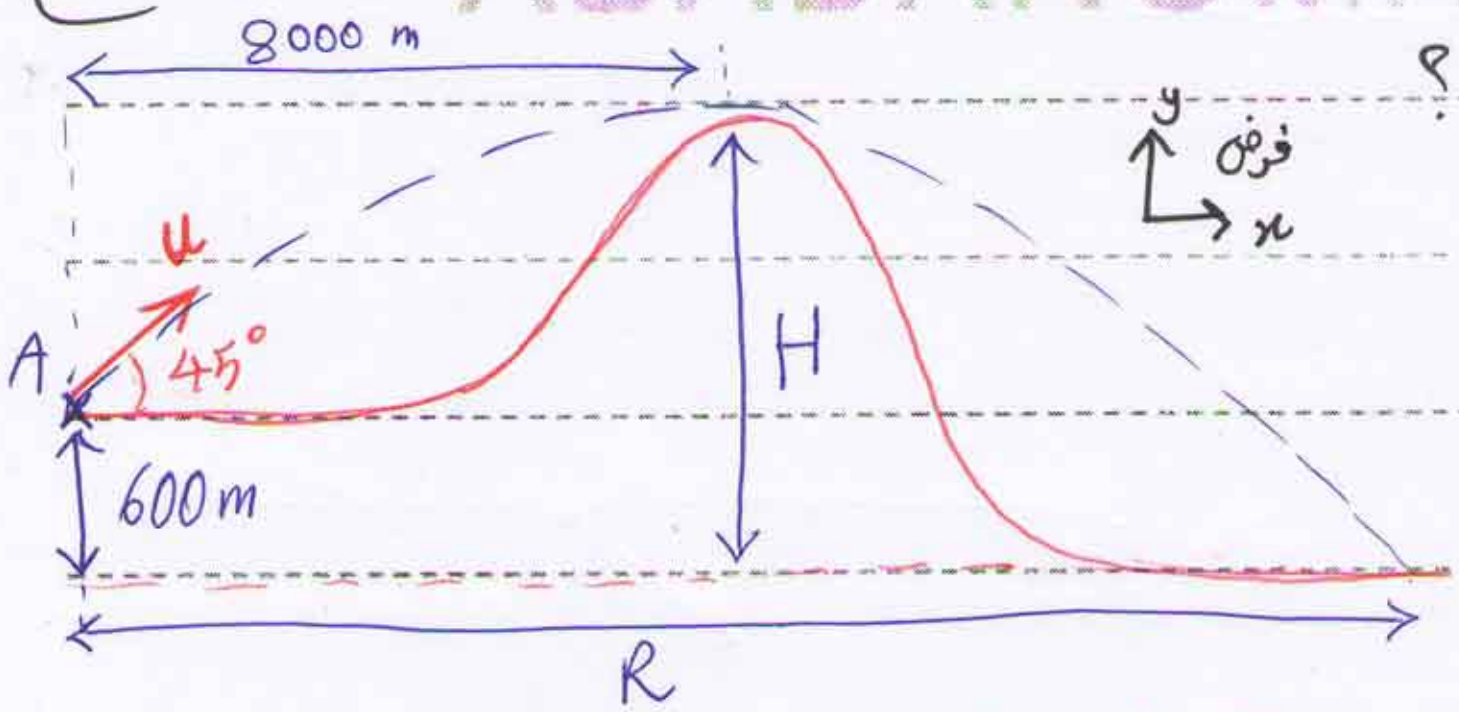

مثال: یک توپ تفنگی دور برد در نقطه ی A که ارتفاع آن از سطح دریا 600 متر است، تحت زاویه ی 45° با افق نشانه گیری می شود و گلوله ی توپ در نقطه ی اوج مسیر خود، درست از روی قله ی کوه می گذرد، سرعت اولیه ی گلوله را بدست آورید؟ ارتفاع قله ی کوه از سطح دریا (H) چقدر است؟ برد گلوله تا برخورد به سطح دریا (R) چقدر است؟

$\begin{cases} a_x = 0 \\ a_y = -g \end{cases}$

$\begin{cases} (V_x)_0 = u_0 \cos 45^\circ \\ (V_y)_0 = u_0 \sin 45^\circ \end{cases}$

ABADANOMRAN

(در نقطه اوج) $V_y = 0 \longrightarrow -gt + (V_y)_0 = 0$

$\longrightarrow (-9.81 \times t + u \sin 45^\circ = 0)$ (1)

$x = (V_x)_0 t \xrightarrow[\text{اوج}]{\text{در نقطه}} (8000 = u \cos 45^\circ \times t)$ (2)

(1) $\rightarrow t = \dfrac{u \sin 45^\circ}{9.81} \xrightarrow[\text{قرار می‌دهیم}]{\text{در (2)}}$

$\rightarrow 8000 = u \cos 45^\circ \times \dfrac{u \sin 45^\circ}{9.81} \Rightarrow \dfrac{u^2}{2 \times 9.81} = 8000$

$\rightarrow u = 396.18 \ m/s$

$V_y^2 - (V_{y_0})^2 = -2gy \xrightarrow[\substack{V_y = 0 \\ y = H - 600}]{\text{در نقطه اوج}} 0 - (u \sin 45^\circ)^2 = -2 \times 9.81 \times (H - 600)$

$\Rightarrow H = 4600 \ (m)$

$y = -\frac{1}{2} g t^2 + (V_y)_0 t \xrightarrow[y = -600]{\text{در نقطه انتهایی}} -600 = -\frac{1}{2} \times 9.81 \times t^2 +$

$+ (u \sin 45^\circ) \times t \rightarrow 4.905 t^2 - 280.14 t - 600 = 0$

$\rightarrow t = \dfrac{280.14 \pm 300.42}{9.81} \Rightarrow t = 59.18 \ s$

$R = x = (V_x)_0 \times t = u \cos 45^\circ \times t \rightarrow R = 396.18 \times \cos 45^\circ \times 59.18$

$\Rightarrow R = 16578.8 \ (m)$

WWW.ABADANOMRAN.COM

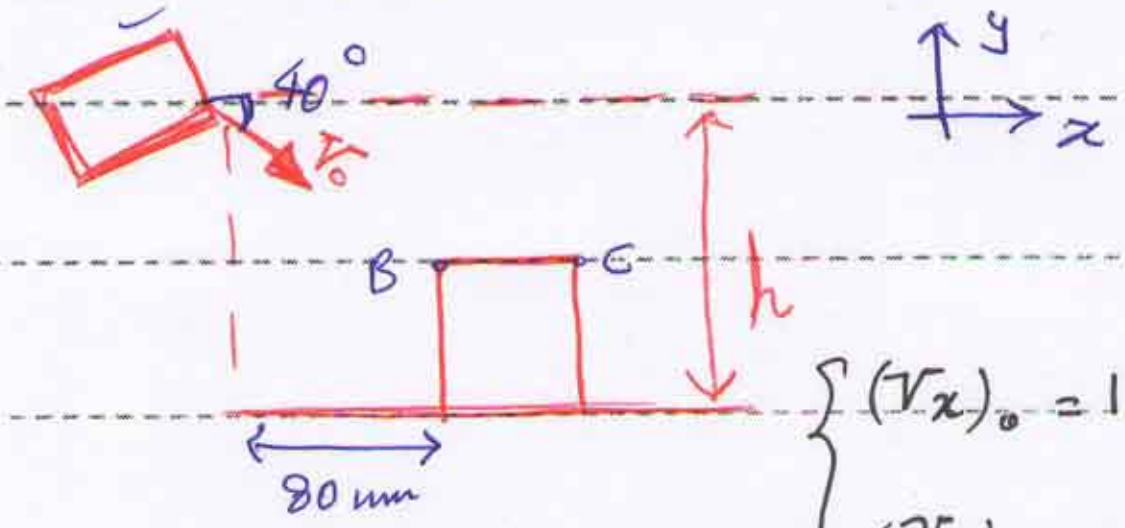

مثال داخل لیوانی به بلندی ۱۴۰ mm و قطر داخلی ۶۶ mm است، از ارتفاع h شیر می‌ریزیم، اگر سرعت اولیه‌ی شیر ۱.۲ m/s باشد و زاویه‌اش نسبت به افق ۴۰° باشد، کمترین مقادیر h چقدر باشد تا شیر بیرون نریزد؟

$V_0 = 1.2\ m/s$

$$\begin{cases} (V_x)_0 = 1.2 \times \cos 40^\circ = 0.919\ m/s \\ (V_y)_0 = -1.2 \times \sin 40^\circ = -0.771\ m/s \end{cases}$$

$$y = -\frac{1}{2} g t^2 + (V_y)_0 t \Rightarrow (-h + 0.14) = -\frac{1}{2} \times 9.81 \times t^2 + (-0.771) \times t \quad (1)$$

$$x = (V_x)_0 t \longrightarrow \begin{cases} 0.08 = 0.919 \times t_1 \\ (0.08 + 0.066) = 0.919 \times t_2 \end{cases} \Rightarrow \begin{cases} t_1 = 0.087\ (s) \\ t_2 = 0.159\ (s) \end{cases}$$

$$h \xrightarrow{t_1 \to (1)} \boxed{h_1 = 224.2\ (mm)}$$

$$h \xrightarrow{t_2 \to (1)} \boxed{h_2 = 386.6\ (mm)}$$

تمرین گلوله‌ای با سرعت اولیه‌ی نه چندان زیاد V_0 در داخل یک ماده که مقاومتش در مقابل حرکت متناسب با سرعت گلوله است به صورت افقی شلیک می‌شود، شتاب گلوله برابر $a = -KV$ می‌باشد، رابطه‌ای پیدا کنید که مسافت پیموده شده‌ی S را قبل از توقف برحسب V_0 و K بیان کرده و هم‌چنین زمان لازم t برای رسیدن به نصف سرعت اولیه را بیابید؟

ABADANOMRAN

دستگاه مختصات عمودی - مماسی (n-t):

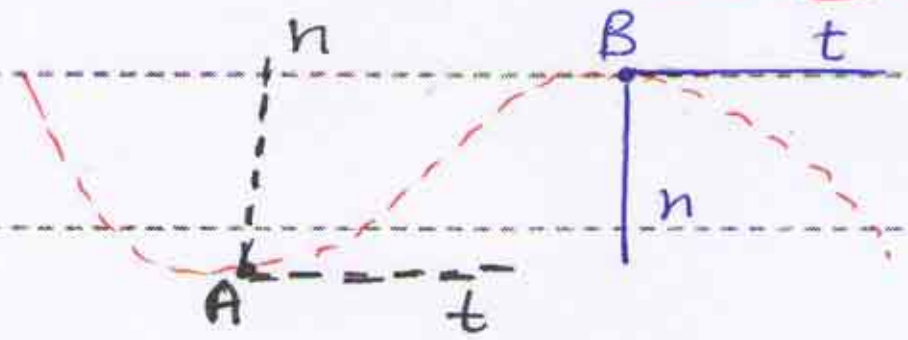

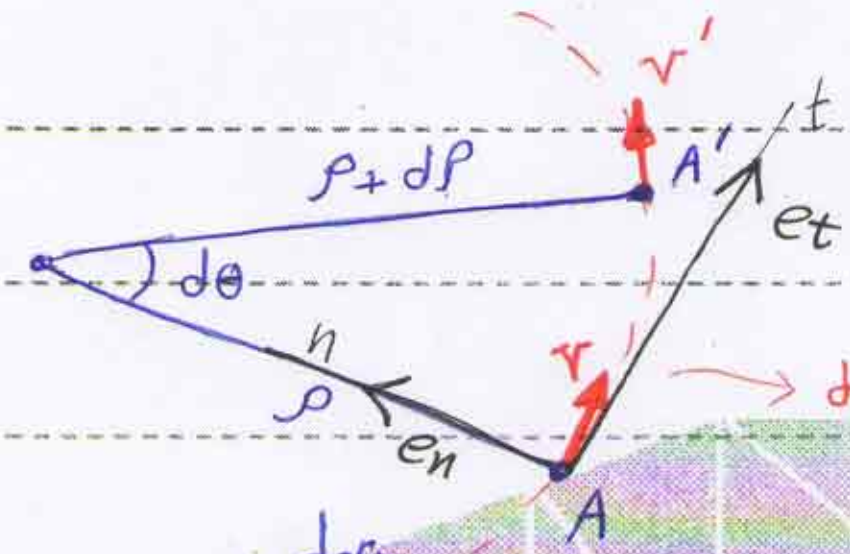

$$v = \frac{ds}{dt} = \frac{\rho\, d\theta}{dt} = \rho\dot{\theta}$$

$$\vec{v} = v\vec{e_t} = \rho\dot{\theta}\,\vec{e_t}$$

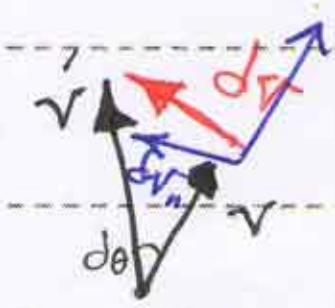

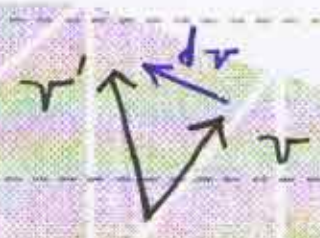

$$\vec{v}' = \vec{v} + d\vec{v}$$

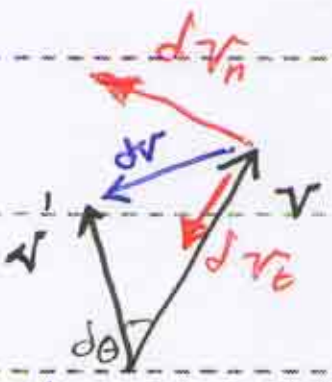

dv_t : تغییر اندازه بردار سرعت را نشان می‌دهد

dv_n : تغییر جهت بردار سرعت را نشان می‌دهد

سرعت در حال افزایش

ABADANOMRAN

$$dv_t = d(v) = d(\rho\dot{\theta})$$

$$dv_n = v\,d\theta$$

سرعت در حال کاهش

$$a_t = \frac{dv_t}{dt} = \frac{d}{dt}(v) = \frac{d}{dt}(\rho\dot{\theta}) = \dot{\rho}\dot{\theta} + \rho\ddot{\theta}$$

$$a_n = \frac{dv_n}{dt} = \frac{v\,d\theta}{dt} = v\dot{\theta} = \rho\dot{\theta}^2 = \frac{v^2}{\rho}$$

WWW.ABADANOMRAN.COM

$$\vec{a} = \dot{v}\vec{e_t} + \frac{v^2}{\rho} e_n$$

حرکت دایره‌ای

$$(\rho = r) \longrightarrow \begin{cases} v = r\dot{\theta} \\ a_t = \dot{v} = r\ddot{\theta} \\ a_n = v\dot{\theta} = r\dot{\theta}^2 = \dfrac{v^2}{r} \end{cases}$$

سرعت زاویه‌ای $(\dot{\theta} = \omega)$

$(\ddot{\theta} = \alpha)$

شتاب زاویه‌ای

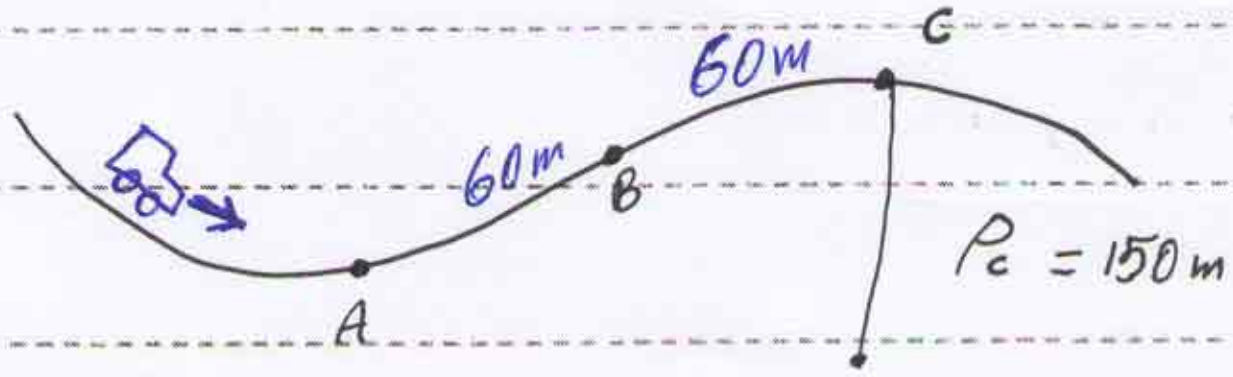

مثال راننده‌ای با توجه به پستی و بلندی جاده پدال ترمز را به نحوی فشار می‌دهد که سرعت اتومبیل با شتاب منفی ثابتی کاهش می‌یابد، سرعت اتومبیل در پایین سرایشیبی در نقطه‌ی A برابر ۱۰۰ کیلومتر بر ساعت و در بالای سربالایی در نقطه‌ی C برابر ۵۰ کیلومتر بر ساعت است. فاصله‌ی این دو نقطه در طول جاده ۱۲۰ متر است. کل شتابی که سرنشینان اتومبیل در نقطه‌ی A حس می‌کنند برابر ۳ متر بر مجذور ثانیه و شعاع انحنای برآمدگی در نقطه C برابر ۱۵۰ متر است. الف) شعاع انحنای مسیر در نقطه‌ی A چقدر است؟ ب) شتاب اتومبیل در نقطه‌ی عطف B چقدر است؟ ج) شتاب کل اتومبیل در نقطه‌ی C چقدر است؟

$$\begin{cases} V_A = 100\ \frac{km}{h} = \frac{100}{3.6} = 27.78\ (\frac{m}{s}) \\ V_C = 50\ \frac{km}{h} = \frac{50}{3.6} = 13.89\ (\frac{m}{s}) \end{cases}$$

$$V_C^2 - V_A^2 = 2 \times a_t \times x_{AC} \Rightarrow (13.89)^2 - (27.78)^2 = 2 \times a_t \times 120$$

$$\Rightarrow \boxed{a_t = -2.41\ (\frac{m}{s^2})}$$ شتاب ثابت در کل مسیر

در نقطه‌ی A:
$$\begin{cases} V_A = 27.78\ m/s \\ a_t = -2.41\ m/s^2 \\ a_{کل} = 3\ m/s^2 \end{cases}$$ الف)

$$(a_{کل})^2 = (a_t)^2 + (a_n)^2 \Rightarrow (a_n)^2 = (a_{کل})^2 - (a_t)^2$$

$$= (3)^2 - (-2.41)^2 \Rightarrow \boxed{a_n = 1.79\ \frac{m}{s^2}}$$

$$a_n = \frac{V^2}{\rho_A} \Rightarrow \rho_A = \frac{(27.78)^2}{1.79} = \boxed{431.13\ (m)}$$

در نقطه B:
$$\begin{cases} a_t = -2.41\ \frac{m}{s^2} \\ \rho_B = \infty \Rightarrow a_n = \frac{V^2}{\rho} = 0 \end{cases}$$ ب)

$$\rightarrow a_{کل} = a_t = -2.41\ (\frac{m}{s^2})$$

در نقطه C:
$$\begin{cases} a_t = -2.41\ (\frac{m}{s^2}) \\ \rho_C = 150\ (m) \\ V = 13.89\ (\frac{m}{s}) \end{cases}$$ ج)

$$a_n = \frac{v^2}{\rho} = \frac{(13.89)^2}{150} = 1.29 \left(\frac{m}{s^2}\right)$$

$$a_{کل} = \sqrt{(a_t)^2 + (a_n)^2} = \sqrt{(-2.41)^2 + (1.29)^2} = 2.73 \left(\frac{m}{s^2}\right)$$

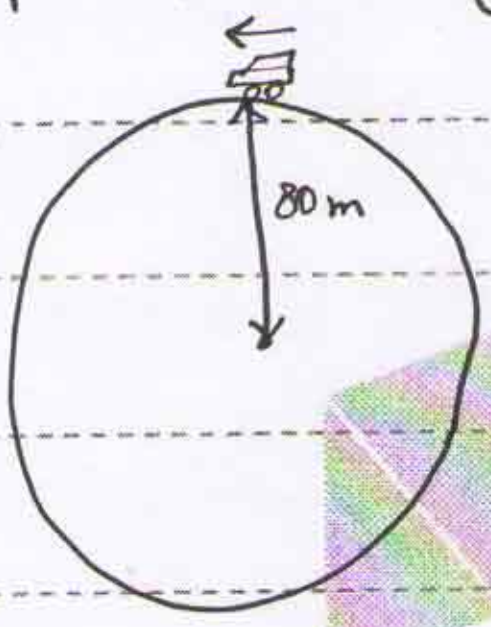

مثال اتومبیلی روی مسیر افقی که به شکل دایره ای به شعاع 80 m است، از حال سکون به راه می افتد، سرعت اتومبیل با آهنگ ثابتی افزایش می یابد و در طی مدت 10 s به 100 $\frac{km}{h}$ می رسد، 8 ثانیه بعد از شروع حرکت مقدار شتاب کل اتومبیل چقدر است؟

$$v = 100 \frac{km}{h} = \frac{100}{3.6} = 27.78 \left(\frac{m}{s}\right)$$

$$v = at + v_0 \Rightarrow 27.78 = a \times 10 \Rightarrow$$

$$a = 2.78 \left(\frac{m}{s^2}\right)$$

$$v = at + v_0 \rightarrow v = 2.78 \times 8 = 22.24 \left(\frac{m}{s}\right)$$

$$a_n = \frac{v^2}{r} = \frac{(22.24)^2}{80} = 6.18 \left(\frac{m}{s^2}\right)$$

$$a_t = 2.78 \left(\frac{m}{s^2}\right) \rightarrow a_{کل} = \sqrt{(a_t)^2 + (a_n)^2} = \sqrt{(2.78)^2 + (6.18)^2}$$

$$\Rightarrow \boxed{a_{کل} = 6.77 \left(\frac{m}{s^2}\right)}$$

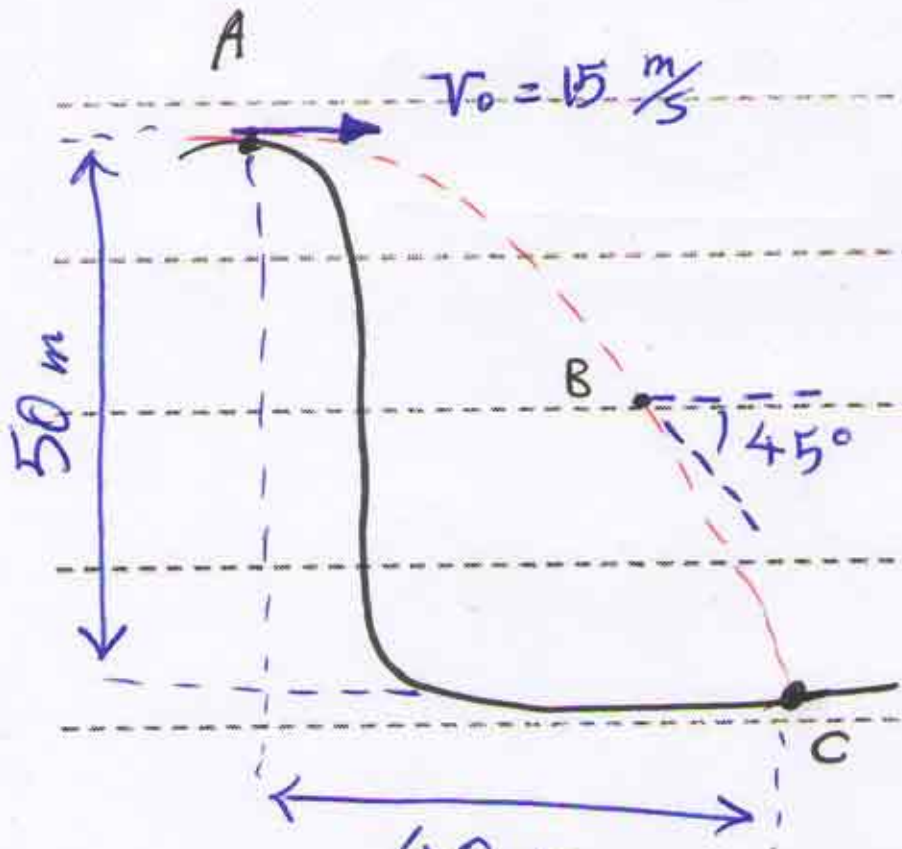

مثال گلوله ای از نقطه A واقع در بالای صخره ای به ارتفاع 50 (m) مطابق شکل با سرعت 15 $\left(\frac{m}{s}\right)$ به طور افقی پرتاب می شود و در نقطه ی C فرود می آید، گلوله بر اثر باد شدیدی که به طرف چپ می وزد دچار شتاب افقی ثابتی در خلاف جهت x می شود، شعاع انحنای مسیر گلوله را در نقطه ی B بدست آورید، در این نقطه

ABADANOMRAN

زاویه امتداد مسیر با افق 45° است ؟

$$x = \frac{1}{2} a_x t_c^2 + (V_x)_0 t$$

$$y = -\frac{1}{2} g t_c^2 + (V_y)_0 t$$

$$\Rightarrow \begin{cases} 40 = \frac{1}{2} a_x \times t_c^2 + 15 \times t_c \\ -50 = -\frac{1}{2} \times 9.81 \times t_c^2 \end{cases}$$

$$\Rightarrow \begin{cases} t_c = 3.19\ (s) \\ a_x = -1.54\ (m/s^2) \end{cases}$$

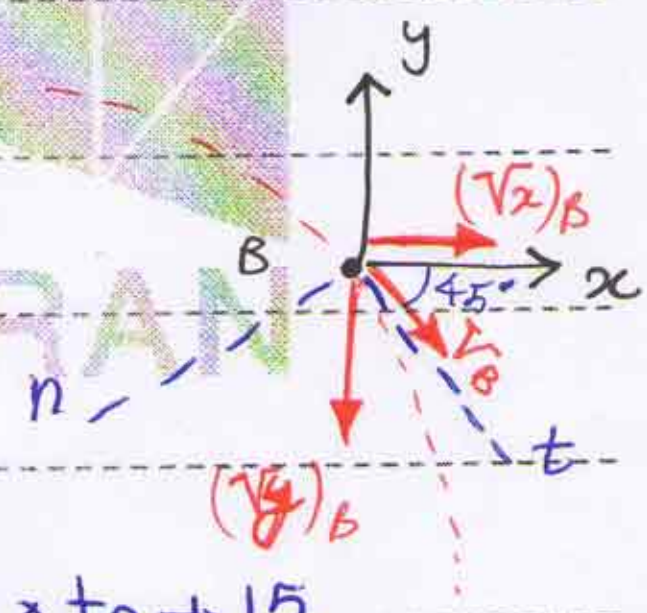

$$\begin{cases} (V_x)_B = a_x t_B + (V_x)_0 = -1.54 \times t_B + 15 \\ (V_y)_B = -g t_B + (V_y)_0 = -9.81 \times t_B \end{cases}$$

$$tg\ 45^\circ = \frac{-(V_y)_B}{(V_x)_B} = 1 \Longrightarrow \boxed{(V_y)_B = -(V_x)_B}$$

$$\Rightarrow -9.81 \times t_B = -(-1.54 \times t_B + 15) \Rightarrow \boxed{t_B = 1.32\ (s)}$$

$$\longrightarrow (V_x)_B = \boxed{12.97\ m/s}\ ,\ (V_y)_B = \boxed{12.95\ m/s}$$

WWW.ABADANOMRAN.COM

$$V_B = \sqrt{(V_x)_B + (V_y)_B} = \sqrt{2 \times (12.95)^2} = \boxed{18.33 \ \frac{m}{s}}$$

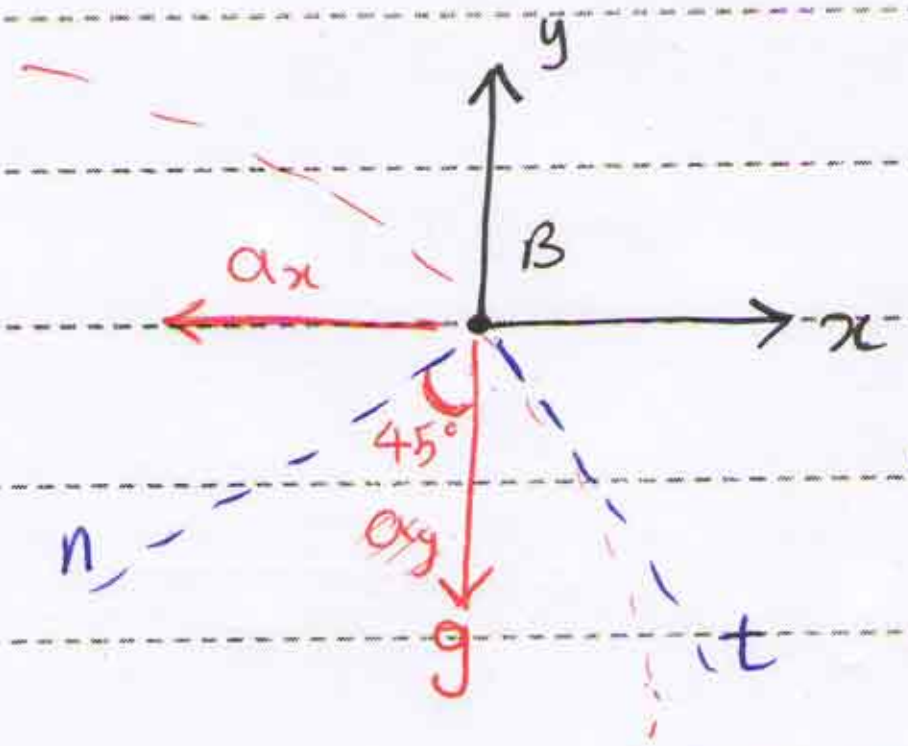

$$a_n = g\cos 45^\circ + a_x \cos 45^\circ$$

$$\Rightarrow a_n = 8.03 \ \frac{m}{s^2}$$

$$a_n = \frac{V^2}{\rho} \Rightarrow 8.03 = \frac{(18.33)^2}{\rho}$$

$$\Rightarrow \boxed{\rho = 41.84 \ (m)}$$

ABADANOMRAN

ABADANOMRAN

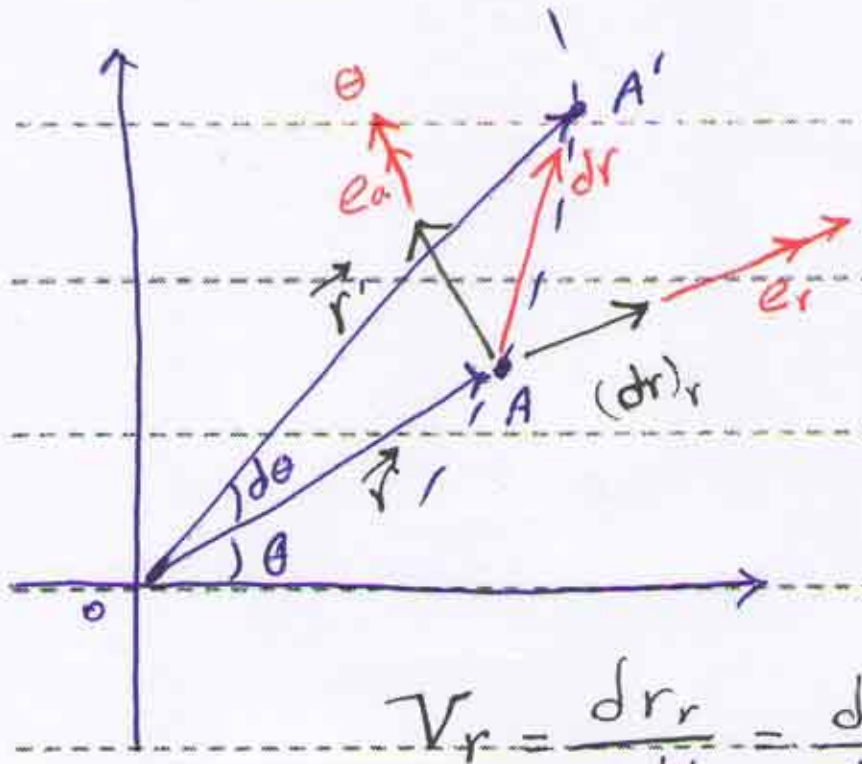

دستگاه مختصات قطبی $(r-\theta)$:

$$\vec{r} = r\,\vec{e_r} \quad , \quad \vec{r}' = \vec{r} + \vec{dr}$$

$$dr_r = |\vec{r}'| - |\vec{r}| = d|\vec{r}| = dr$$

$$dr_\theta = r\,d\theta$$

$$V_r = \frac{dr_r}{dt} = \frac{dr}{dt} = \dot{r}$$

$$\vec{V} = \dot{r}\vec{e_r} + r\dot{\theta}\vec{e_\theta}$$

$$V_\theta = \frac{dr_\theta}{dt} = \frac{r\,d\theta}{dt} = r\dot{\theta}$$

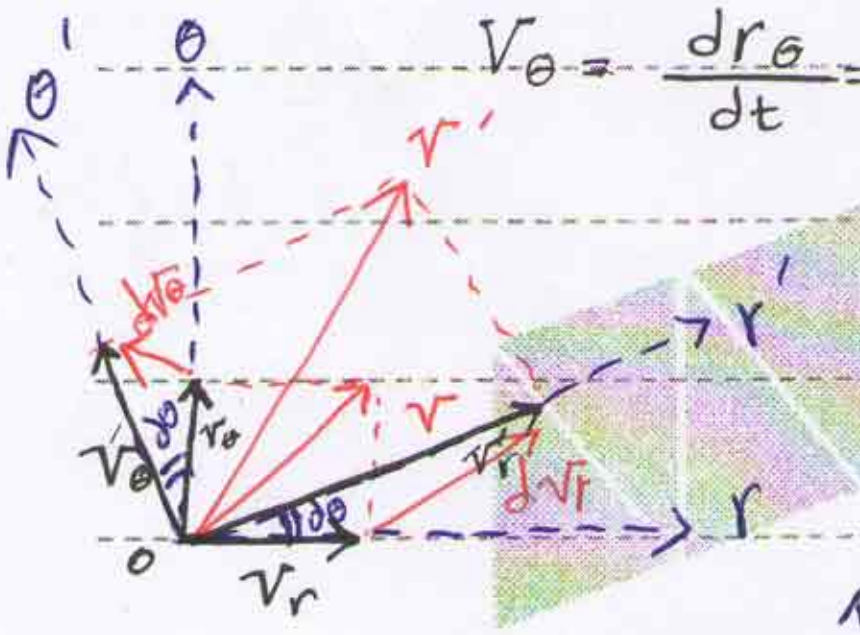

ABADANOMRAN

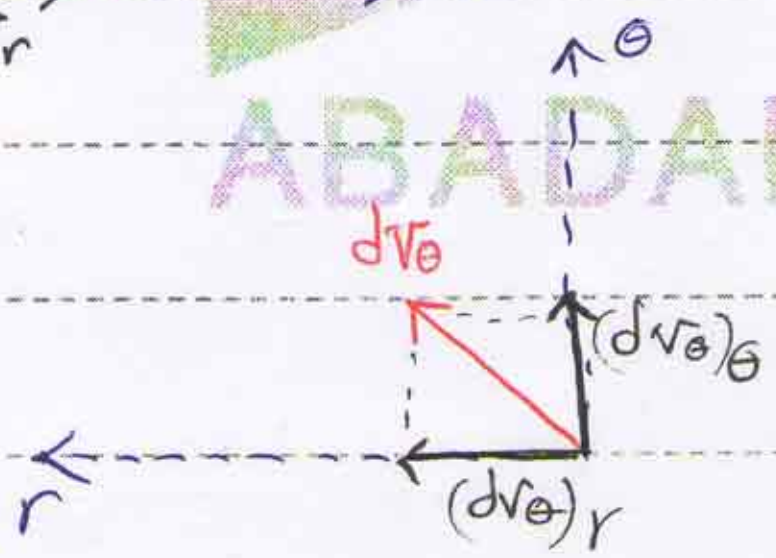

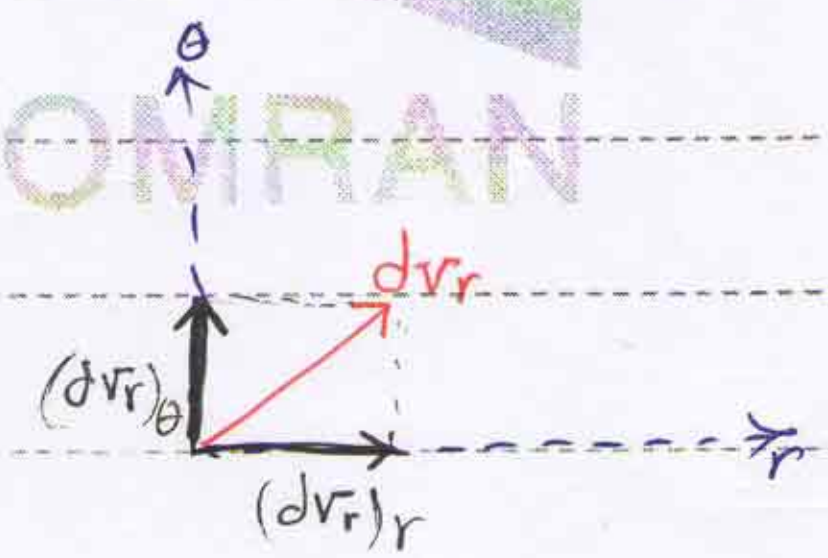

$$\begin{cases} (dV_r)_r = d|\vec{V_r}| = d\dot{r} \longrightarrow r \\ (dV_r)_\theta = V_r\,d\theta = \dot{r}\,d\theta \quad \uparrow\theta \\ (dV_\theta)_\theta = d|\vec{V_\theta}| = d(r\dot{\theta}) \quad \uparrow\theta \\ (dV_\theta)_r = V_\theta\,d\theta = r\dot{\theta}\,d\theta \quad \leftarrow r \end{cases}$$

WWW.ABADANOMRAN.COM

ABADANOMRAN

$$\begin{cases} \dfrac{(dv_r)_r}{dt} = \dfrac{d\dot{r}}{dt} = \ddot{r} \xrightarrow{r} \\ \dfrac{(dv_r)_\theta}{dt} = \dfrac{\dot{r}\,d\theta}{dt} = \dot{r}\dot{\theta} \uparrow \theta \\ \dfrac{(dv_\theta)_\theta}{dt} = \dfrac{d(r\dot{\theta})}{dt} = \dot{r}\dot{\theta} + r\ddot{\theta} \uparrow \theta \\ \dfrac{(dv_\theta)_r}{dt} = \dfrac{r\dot{\theta}\,d\theta}{dt} = r\dot{\theta}^2 \xleftarrow{r} \end{cases}$$

$$\begin{cases} a_r = \ddot{r} - r\dot{\theta}^2 \\ a_\theta = r\ddot{\theta} + 2\dot{r}\dot{\theta} \end{cases}$$

* برای حرکت دایره‌ای (r ثابت):

$$\begin{cases} v_r = 0 \\ v_\theta = r\dot{\theta} \end{cases}$$

$$\begin{cases} a_r = -r\dot{\theta}^2 \\ a_\theta = r\ddot{\theta} \end{cases} \qquad \begin{cases} a_r = \ddot{r} - r\dot{\theta}^2 \\ a_\theta = r\ddot{\theta} + 2\dot{r}\dot{\theta} \end{cases}$$

ABADANOMRAN

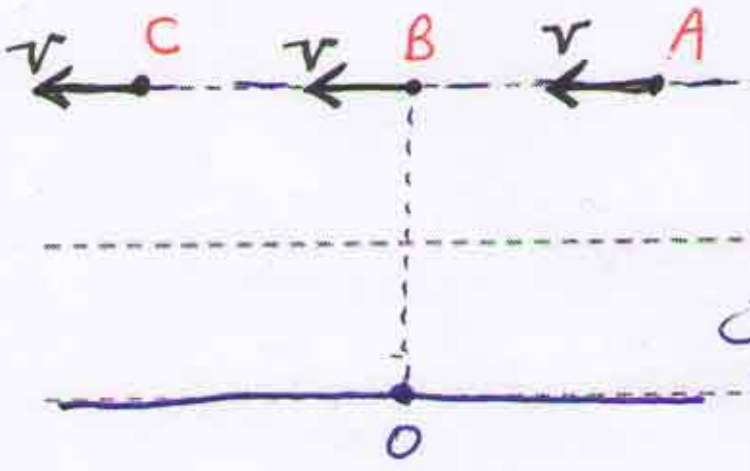

مثال در شکل زیر هواپیمای مدرن با سرعت افقی ثابت پرواز می‌کند و از بالای سر ناظر نقطه O می‌گذرد، برای هر یک از موقعیت‌های A و B و C علامت کمیت‌های r، $\dot{r}$، $\ddot{r}$، θ، $\dot{\theta}$، $\ddot{\theta}$ را تعیین کنید:

r و θ در هر سه حالت مثبت هستند

سرعت ثابت است $\Rightarrow \begin{cases} a_r = 0 \\ a_\theta = 0 \end{cases} \Rightarrow \begin{cases} \ddot{r} - r\dot{\theta}^2 = 0 \\ r\ddot{\theta} + 2\dot{r}\dot{\theta} = 0 \end{cases}$

$$\Rightarrow \begin{cases} \ddot{r} = r\dot{\theta}^2 & (1) \\ \ddot{\theta} = -\dfrac{2}{r}\dot{r}\dot{\theta} & (2) \end{cases}$$

WWW.ABADANOMRAN.COM

① → همیشه مثبت است $\ddot{r}$ ← مثبت $\dot{\theta}^2$ و چون r همیشه مثبت است

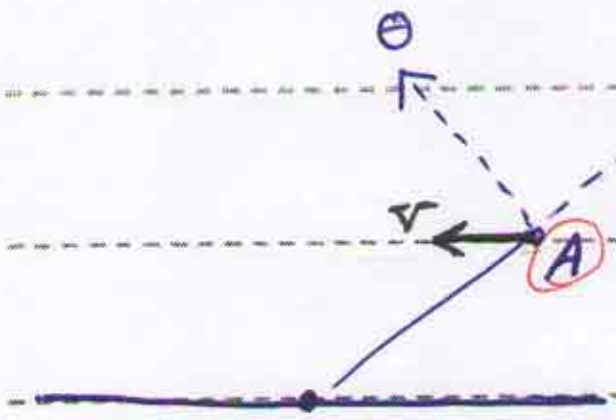

حالت اول :

$V_r = \dot{r}$ → ($\dot{r}$ منفی است)

$V_\theta = r\dot{\theta}$ → ($\dot{\theta}$ مثبت است)

$\xrightarrow{(۲)}$ $\ddot{\theta}$ مثبت

حالت دوم :

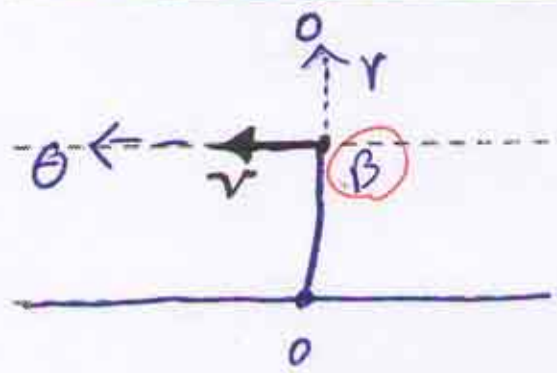

$V_r = \dot{r}$ → ($\dot{r}$ صفر است)

$V_\theta = r\dot{\theta}$ → ($\dot{\theta}$ مثبت است)

$\xrightarrow{(۲)}$ $\ddot{\theta} = 0$

حالت سوم :

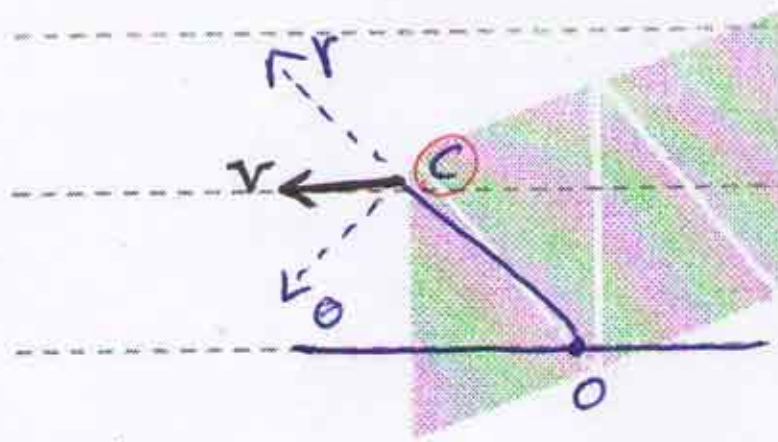

$V_r = \dot{r}$ → ($\dot{r}$ مثبت است)

$V_\theta = r\dot{\theta}$ → ($\dot{\theta}$ مثبت است)

$\xrightarrow{(۲)}$ ($\ddot{\theta}$ صفر است)

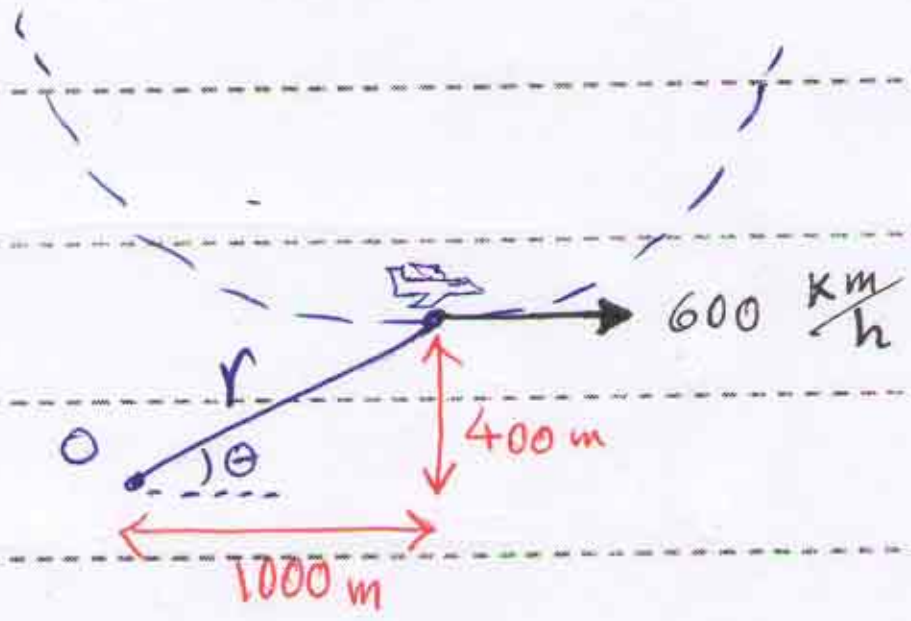

مثال هواپیمایی به شکل دایره‌ای به شعاع ۱۲۰۰ متر را در صفحه‌ی قائم (r-θ) طی می‌کند و حرکت آن را رادار از نقطه‌ی O رد یابی می‌کند، در پایین این مسیر در ارتفاع ۴۰۰ متری، هواپیما دارای سرعت افقی ۶۰۰ کیلومتر بر ساعت است و شتاب افقی ندارد. در این لحظه رادار مقدار $\ddot{r}$ و $\ddot{\theta}$ را چقدر نشان می‌دهد؟

$V = 600 \frac{km}{h} = \frac{600}{3.6} = 166.67 \, m/s$

ABADANOMRAN

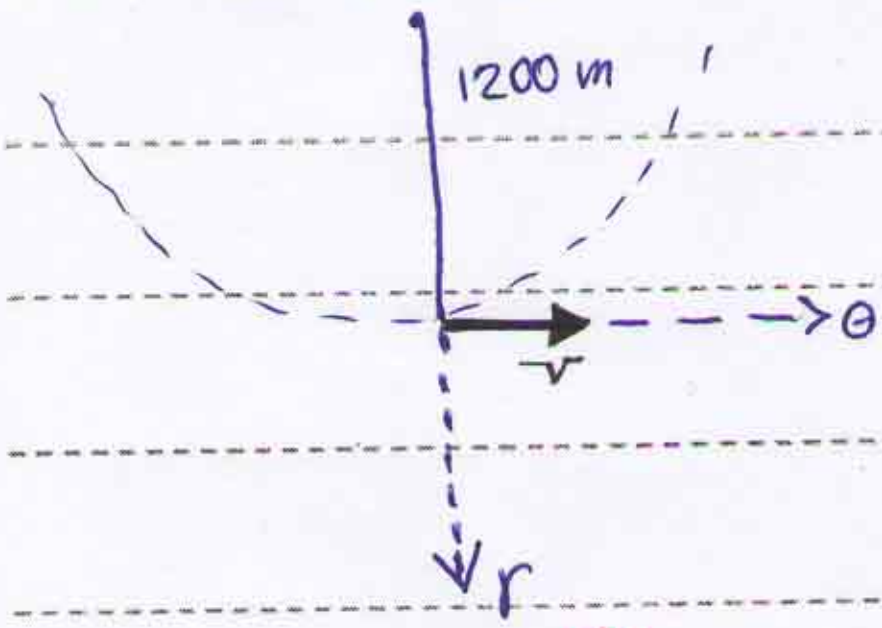

$V_\theta = r\dot{\theta} \Rightarrow 166.67 = 1200 \times \dot{\theta}$

$\Rightarrow \dot{\theta} = 0.139 \ \frac{rad}{s}$

هواپیما شتاب زاویه‌ای ندارد ← $a_\theta = 0$

$a_r = -r\dot{\theta}^2 = -1200 \times (0.132)^2 \rightarrow$

$a_r = -23.19 \ m/s^2$

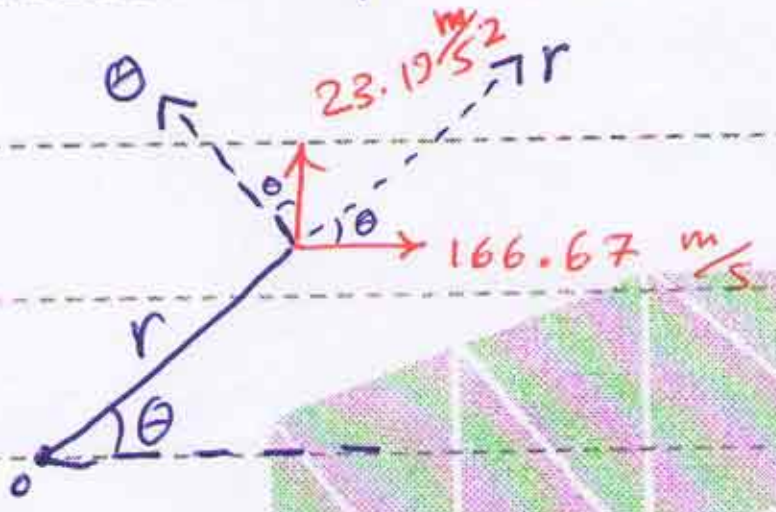

$r = \sqrt{400^2 + 1000^2} = 1077 \ m \ , \ \theta = tg^{-1}\left(\frac{400}{1000}\right) = 21.8^\circ$

$$\begin{cases} V_r = 166.67 \times \cos 21.8^\circ = 154.75 \ m/s \\ V_\theta = -166.67 \times \sin 21.8^\circ = -61.9 \ m/s \end{cases}$$

$$\begin{cases} a_r = 23.19 \times \sin(21.8^\circ) = 8.61 \ m/s^2 \\ a_\theta = 23.19 \times \cos(21.8^\circ) = 21.53 \ m/s^2 \end{cases}$$

$$\begin{cases} V_r = \dot{r} \Rightarrow \boxed{\dot{r} = 154.75 \ \frac{m}{s}} \\ V_\theta = r\dot{\theta} \Rightarrow -61.9 = 1077 \times \dot{\theta} \rightarrow \boxed{\dot{\theta} = -5.75 \times 10^{-2} \ \frac{rad}{s}} \end{cases}$$

$a_r = \ddot{r} - r\dot{\theta}^2 \Rightarrow 8.61 = \ddot{r} - 1077 \times (-5.75 \times 10^{-2})^2 \Rightarrow \boxed{\ddot{r} = 12.17 \ \frac{m}{s^2}}$

$a_\theta = r\ddot{\theta} + 2\dot{r}\dot{\theta} \Rightarrow 21.53 = 1077 \times \ddot{\theta} + 2 \times 154.75 \times (-5.75 \times 10^{-2})$

$\Rightarrow \boxed{\ddot{\theta} = 0.0365 \ \frac{rad}{s^2}}$

مثال) مسیر یک ذره با روابط $r = b(2 + \cos \pi t)$ و $\theta = \pi t$ توصیف می‌شوند.

الف) سرعت و شتاب ذره را در $t = 2 \ s$ تعیین کنید. ب) θ های متناظر با ماکزیمم

WWW.ABADANOMRAN.COM

سرعت را تعیین کنید:

$r = b(2+\cos\pi t) \longrightarrow \dot{r} = -b\pi \sin\pi t$

الف)

$\longrightarrow \ddot{r} = -b\pi^2 \cos\pi t \quad , \theta = \pi t \rightarrow \dot{\theta} = \pi \, , \ddot{\theta} = 0$

$V_r = \dot{r} = -b\pi \sin\pi t \longrightarrow t = 2s \rightarrow \boxed{V_r = 0}$

$V_\theta = r\dot{\theta} = b\pi(2+\cos\pi t) \rightarrow t = 2s \rightarrow \boxed{V_\theta = 3b\pi}$

$\approx\!\!\triangleright \; \vec{V} = 3b\pi \vec{e}_\theta$

$a_r = \ddot{r} - r\dot{\theta}^2 = -b\pi^2 \cos\pi t - b\pi^2(2+\cos\pi t) \longrightarrow t = 2s \rightarrow$

$\boxed{a_r = -4b\pi^2}$

$a_\theta = r\ddot{\theta} + 2\dot{r}\dot{\theta} = 0 + 2\times(-b\pi \sin\pi t)\times\pi \longrightarrow t = 2s \rightarrow \boxed{a_\theta = 0}$

$\approx\!\!\triangleright \; \vec{a} = -4b\pi^2 \vec{e}_r$

ب)

$V = \sqrt{b^2\pi^2\sin^2\pi t + b^2\pi^2(2+\cos\pi t)^2} =$

$= \sqrt{b^2\pi^2\sin^2\pi t + 4b^2\pi^2 + b^2\pi^2\cos^2\pi t + 4b^2\pi^2\cos\pi t}$

$= \sqrt{5b^2\pi^2 + 4b^2\pi^2\cos\pi t} \Rightarrow \boxed{V = b\pi\sqrt{5+4\cos\pi t}}$

سرعت زمانی ماکزیمم می شود که مقدار کسینوس ① شود:

$\cos\pi t = 1$

$\hookrightarrow \pi t = 2k\pi \; (k = 0, 1, 2, 3, 4, \dots) \longrightarrow t = 2k \xrightarrow{\theta = \pi t} \boxed{\theta = 2k\pi}$

ABADANOMRAN

*حرکت نسبی:

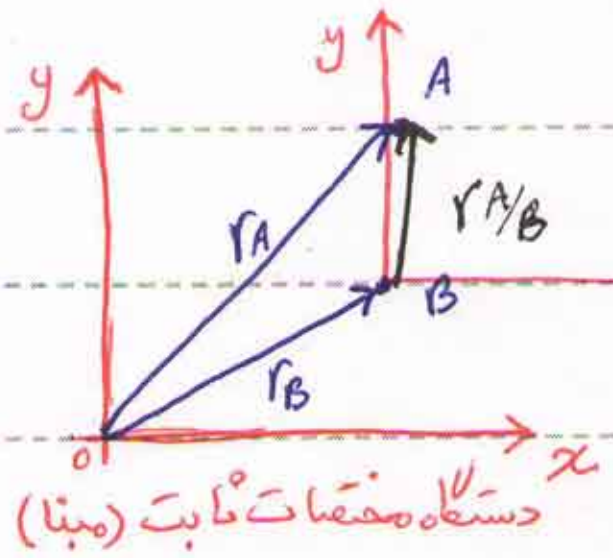

$$\vec{r}_A = \vec{r}_B + \vec{r}_{A/B}$$

$$\dot{\vec{r}} = \dot{\vec{r}}_B + \dot{\vec{r}}_{A/B} \quad \text{یا} \quad \vec{V}_A = \vec{V}_B + \vec{V}_{A/B}$$

$$\ddot{\vec{r}}_A = \ddot{\vec{r}}_B + \ddot{\vec{r}}_{A/B} \quad \text{یا} \quad \vec{a}_A = \vec{a}_B + \vec{a}_{a/B}$$

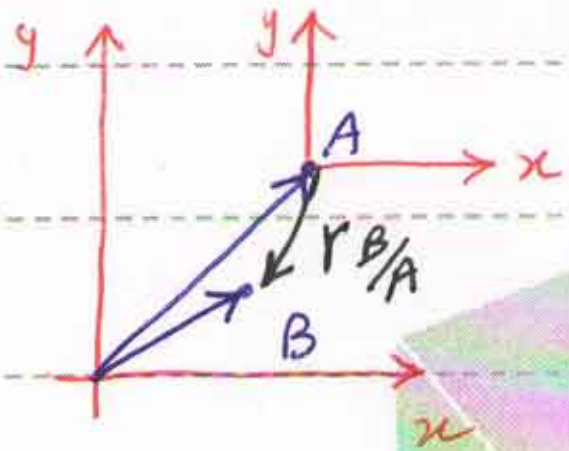

$$\vec{r}_B = \vec{r}_A + \vec{r}_{B/A} \qquad \vec{r}_{B/A} = -\vec{r}_{A/B}$$

$$\vec{V}_B = \vec{V}_A + \vec{V}_{B/A} \qquad \vec{V}_{B/A} = -\vec{V}_{A/B}$$

$$\vec{a}_B = \vec{a}_A + \vec{a}_{B/A} \qquad \vec{a}_{B/A} = -\vec{a}_{A/B}$$

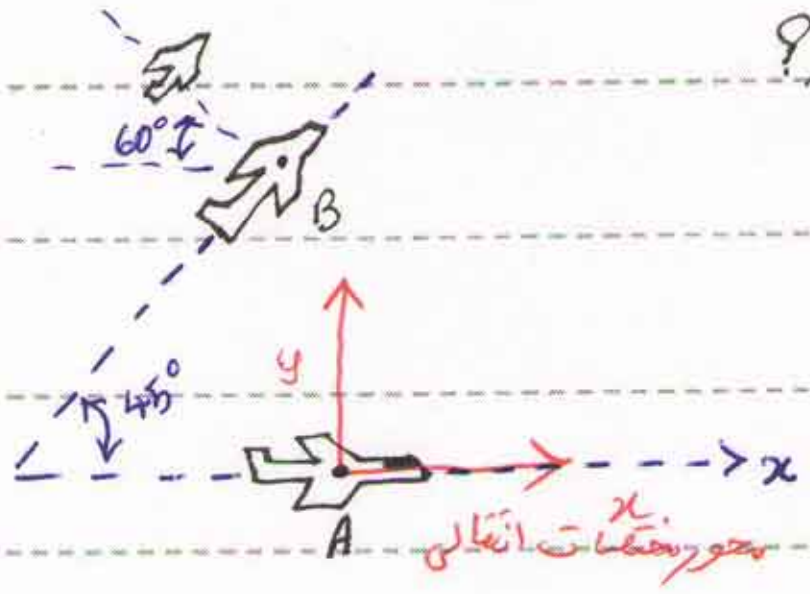

مثال در شکل مقابل هواپیمای جت مسافربری A با سرعت $800\ \frac{km}{h}$ به طرف شرق حرکت می‌کند، در زیر این هواپیما، هواپیمای جت B در حال پرواز افقی است و در جهت 45 درجه ی شمال شرقی حرکت می‌کند اما بطوری که در شکل هم نشان داده شده است هواپیمای B از نظر مسافران هواپیمای A با زاویه ی 60 درجه از آن ها دور می‌شود، سرعت حقیقی هواپیمای B را بدست آورید؟

حل)

برای حل این مسئله دو روش وجود دارد:

WWW.ABADANOMRAN.COM

* راه حل مثلثاتی :

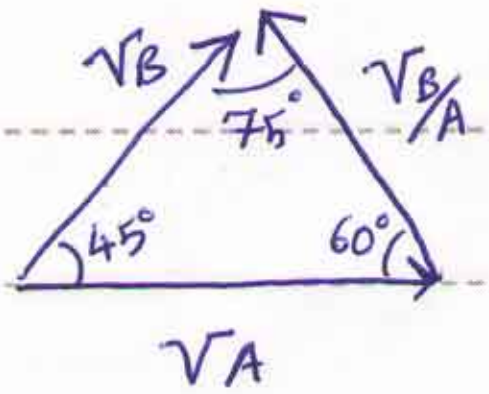

قانون سینوس ها: $\frac{V_A}{\sin 75^\circ} = \frac{V_B}{\sin 60^\circ}$

$$\Rightarrow V_B = \frac{800 \times \sin 60^\circ}{\sin 75^\circ} = 717 \ \frac{Km}{h}$$

* راه حل برداری :

$$\vec{V}_A = 800\,\vec{i}$$

$$\vec{V}_B = V_B \cos 45^\circ\,\vec{i} + V_B \sin 45\,\vec{j}$$

$$\vec{V}_{B/A} = -V_{B/A} \cos 60^\circ\,\vec{i} + V_{B/A} \sin 60\,\vec{j}$$

$$\vec{V}_{B/A} = \vec{V}_B - \vec{V}_A \Rightarrow \rightarrow \vec{V}_{B/A} = 586 \ \frac{Km}{h}$$

مثال در شکل زیر دو قطار A و B را نشان داده ایم، که روی ریل های موازی حرکت می کنند، در حالی که سرعت قطار A برابر $80 \ \frac{Km}{h}$ و آهنگ کاهش آن $2 \ \frac{m}{s^2}$ باشد سرعت قطار B ثابت و برابر $40 \ \frac{Km}{h}$ است، سرعت و شتاب قطار B را نسبت به قطار A بدست آورید:

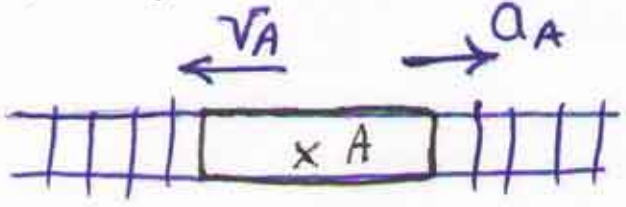

$$\vec{V}_A = -80\,\vec{i} \quad , \quad \vec{a}_A = 2\,\vec{i}$$

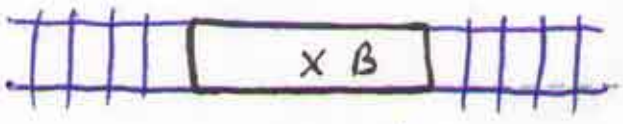

$$\vec{V}_B = 40\,\vec{i} \quad , \quad \vec{a}_B = 0$$

$$\vec{V}_{B/A} = \vec{V}_B - \vec{V}_A = 40\,\vec{i} - (-80\,\vec{i}) = 120\,\vec{i}$$

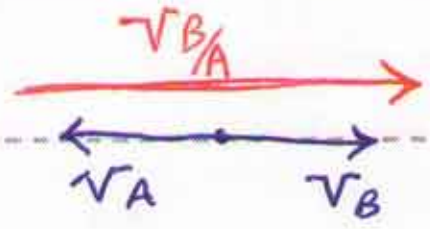

$$\vec{a}_{B/A} = \vec{a}_B - \vec{a}_A = 0 - 2\,\vec{i} = -2\,\vec{i}$$

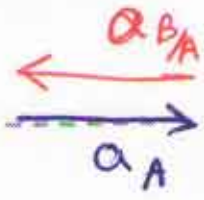

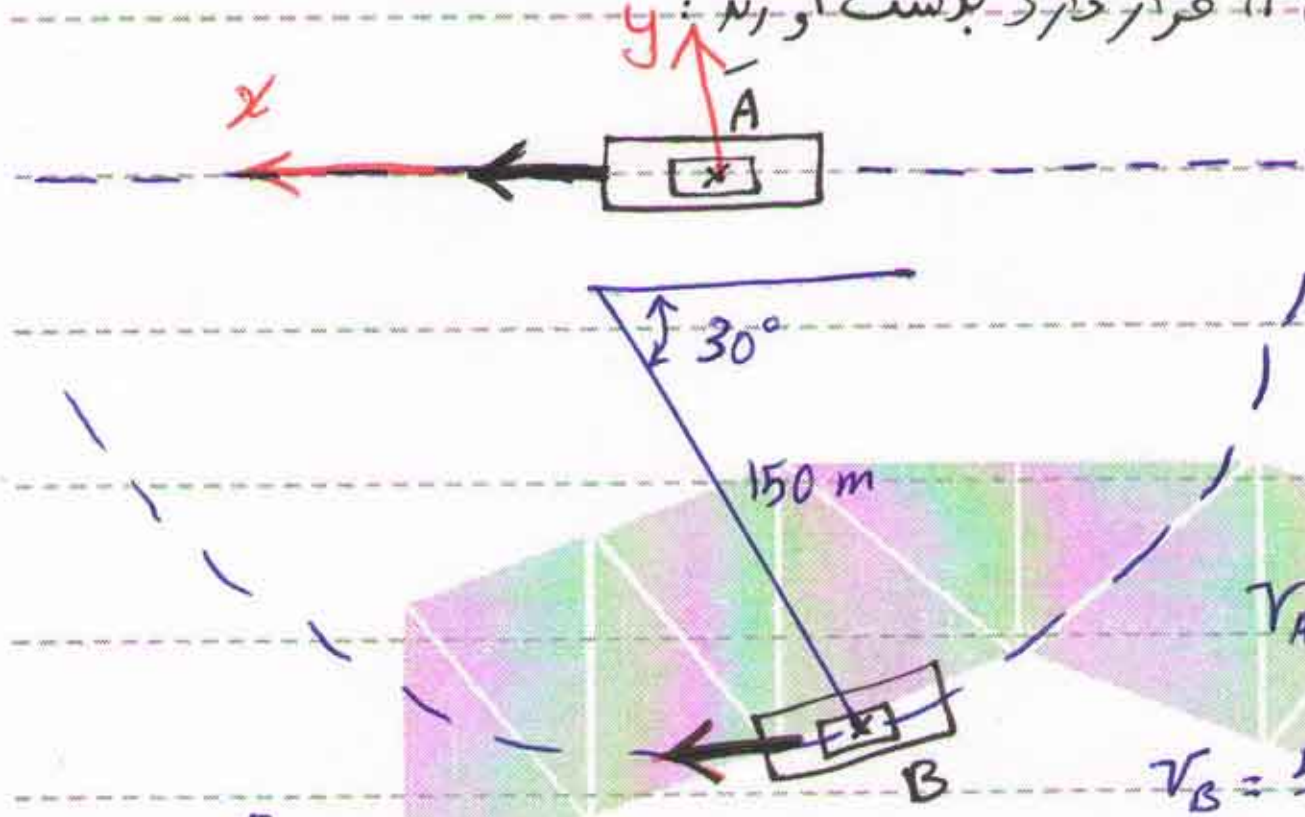

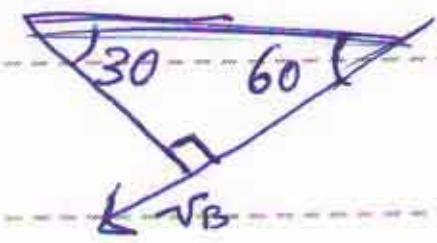

مثال: در شکل مقابل اتومبیل A با شتاب $1.2\ \frac{m}{s^2}$ حرکت می‌کند و اتومبیل B قوسی به شعاع 150 m را با سرعت ثابت $54\ \frac{km}{h}$ می‌پیماید، در وضعیت نشان داده شده سرعت اتومبیل A برابر $72\ \frac{km}{h}$ است، سرعت و شتاب اتومبیل B را از دید ناظری که در اتومبیل A قرار دارد بدست آورید:

$$V_A = 72\ \frac{km}{h} = \frac{72}{3.6} = 20\ \frac{m}{s}$$

$$V_B = 54\ \frac{km}{h} = \frac{54}{3.6} = 15\ \frac{m}{s}$$

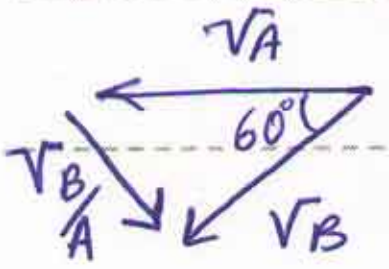

* راه حل مثلثاتی:

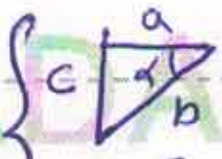

$$c^2 = a^2 + b^2 - 2ab\cos\alpha$$

$$(V_{B/A})^2 = (V_A)^2 + (V_B)^2 - 2 \times V_A \times V_B \times \cos 60^\circ$$

$$\Rightarrow (V_{B/A})^2 = 20^2 + 15^2 - 2 \times 20 \times 15 \times \cos 60^\circ$$

$$\Rightarrow \boxed{V_{B/A} = 18.03\ \frac{m}{s}}$$

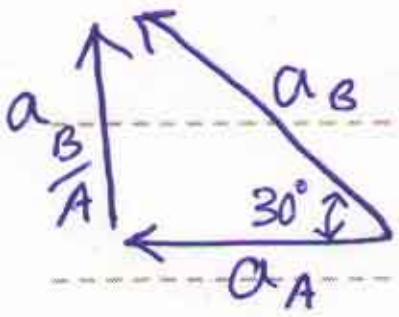

$$(a_t)_B = 0 \ , \ (a_n)_B = \frac{(V_B)^2}{\rho_B} = \frac{15^2}{150} = 1.5\ \frac{m}{s^2}$$

$$(a_{B/A})^2 = (a_A)^2 + (a_B)^2 - 2 \times a_A \times a_B \times \cos 30^\circ$$

$$\Rightarrow (a_{B/A})^2 = (1.2)^2 + (1.5)^2 - 2 \times 1.2 \times 1.5 \times \cos 30^\circ \rightarrow \boxed{a_{B/A} = 0.757\ \frac{m}{s^2}}$$

* سینتیک :

روش های حل مسائل سینتیک :

① استفاده از قانون دوم نیوتن

② روش کار و انرژی

③ روش ضربه و اندازه حرکت

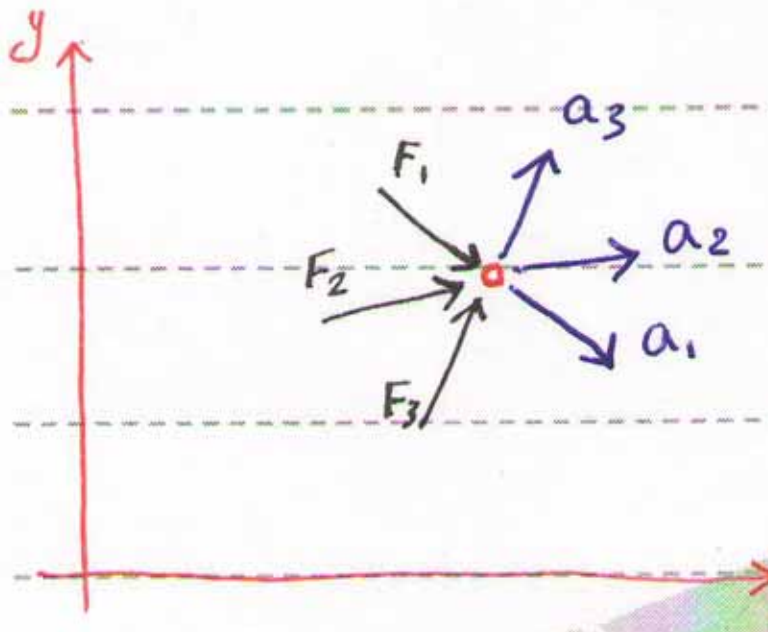

$$\frac{F_1}{a_1} = C_1$$

$$\frac{F_2}{a_2} = C_2$$

$$\frac{F_3}{a_3} = C_3$$

$$C_1 = C_2 = C_3$$

$$\Rightarrow \frac{F}{a} = C$$ ثابت

$$\boxed{\vec{F} = m\vec{a}}$$

(N) (kg) $\left(\frac{m}{s^2}\right)$

حرکت سه بعدی :

$$\begin{cases} \sum F_x = m a_x \\ \sum F_y = m a_y \\ \sum F_z = m a_z \end{cases}$$

حرکت مستقیم الخط :

$$\begin{cases} \sum F_x = m a_x \\ \sum F_y = 0 \\ \sum F_z = 0 \end{cases}$$

دستگاه مختصات دکارتی:

$$\begin{cases} \sum F_x = m a_x \ , \ a_x = \ddot{x} \\ \sum F_y = m a_y \ , \ a_y = \ddot{y} \end{cases}$$

دستگاه مختصات عمودی - مماسی:

$$\begin{cases} \sum F_t = m a_t \ , \ a_t = \dot{v} \\ \sum F_n = m a_n \ , \ a_n = \dfrac{v^2}{\rho} \end{cases}$$

دستگاه مختصات قطبی:

$$\begin{cases} \sum F_r = m a_r \ , \ a_r = \ddot{r} - r\dot{\theta}^2 \\ \sum F_\theta = m a_\theta \ , \ a_\theta = r\ddot{\theta} + 2\dot{r}\dot{\theta} \end{cases}$$

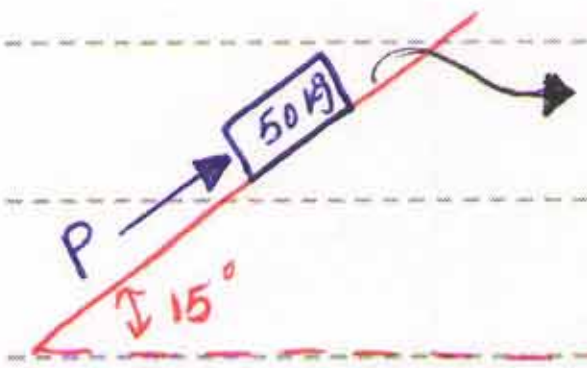

مثال: صندوق ۵۰ کیلوگرمی شکل زیر، درست قبل از آن که نیروی P بر آن وارد شود، ساکن است، شتاب صندوق را در حالت های زیر بدست آورید؟

الف) $P=0$ ، ب) $P=150\ (N)$ ، ج) $P=300\ (N)$

$$\begin{cases} \mu_s = 0.2 \\ \mu_k = 0.15 \end{cases}$$

نیروی اصطکاک ایستایی $f_s = \mu_s . N$

نیروی اصطکاک جنبشی $f_k = \mu_k . N$

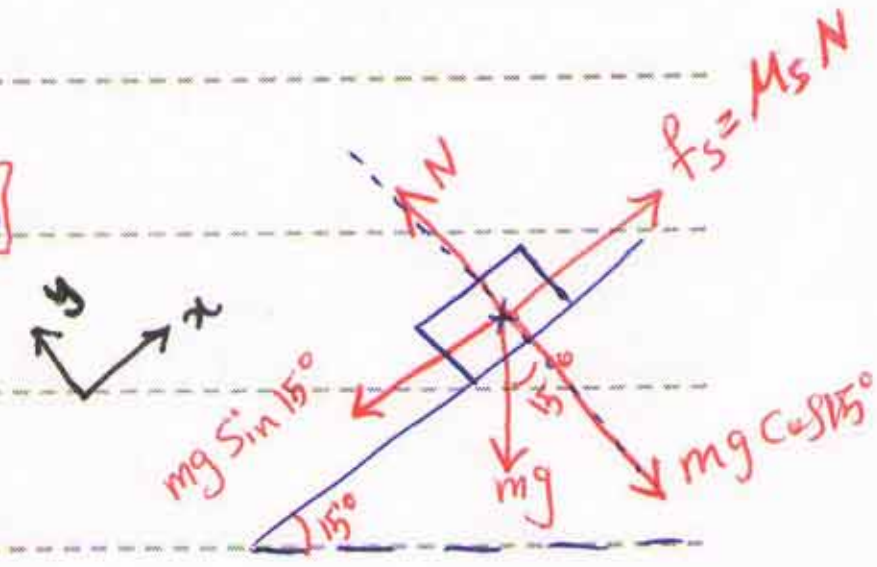

$$\sum F_y = 0 \Rightarrow N - mg\cos 15^\circ = 0 \Rightarrow \boxed{N = 433.79\ (N)}$$

$$mg\sin 15^\circ = 50 \times 9.81 \times \sin 15^\circ = 126.95\ (N)$$

$$f_s = \mu_s N = 0.2 \times 473.79 = 94.76\ (N)$$

$\Rightarrow mg\sin 15^\circ > f_s \Rightarrow$ جسم رو به پایین حرکت می‌کند

$\sum F_x = -ma_x \Rightarrow mg\sin 15^\circ - \mu_k N = -ma_x$

$\Rightarrow mg\sin 15^\circ - \mu_k mg\cos 15^\circ = -ma_x \Rightarrow a_x = g(\mu_k \cos 15^\circ - \sin 15^\circ)$

$\Rightarrow a_x = (0.15 \times \cos 15^\circ - \sin 15^\circ) \times 9.81 \Rightarrow \boxed{a_x = 1.12 \ \frac{m}{s^2}}$

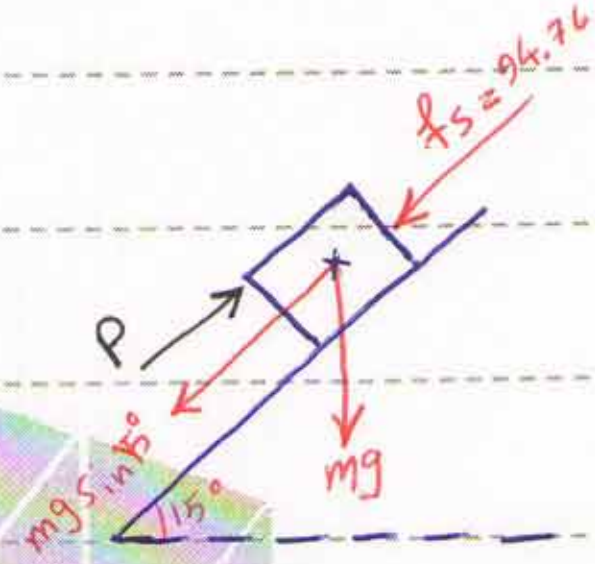

ب) $P = 150\ N$

$P - mg\sin 15^\circ = 150 - 50 \times 9.81 \times \sin 15^\circ =$

$= 23.05\ (N)$ (به سمت بالا)

$f_s = 94.76\ (N)$

$\Rightarrow$ صندوق ثابت می‌ماند $\rightarrow (a_x = 0)$

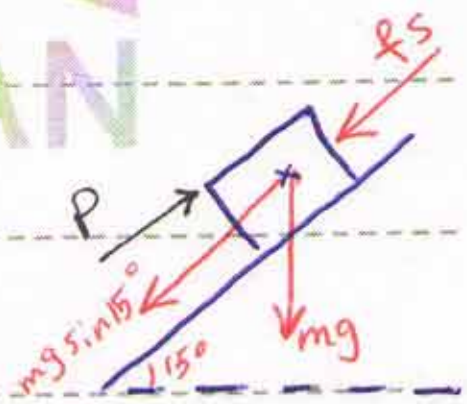

ج) $P = 300\ N$

$\sum F_x = ma_x \Rightarrow P - mg\sin 15^\circ - \underbrace{\mu_k N}_{f_k} = ma_x$

$\Rightarrow 300 - 50 \times 9.81 \times \sin 15^\circ - 0.15 \times 473.79 = 50 \times a_x$

$\Rightarrow \boxed{a_x = 2.04 \ \frac{m}{s^2}}$

مقایسه‌ی ابتدایی: $P - mg\sin 15^\circ = 173.05$ ، $f_s = 94.76$

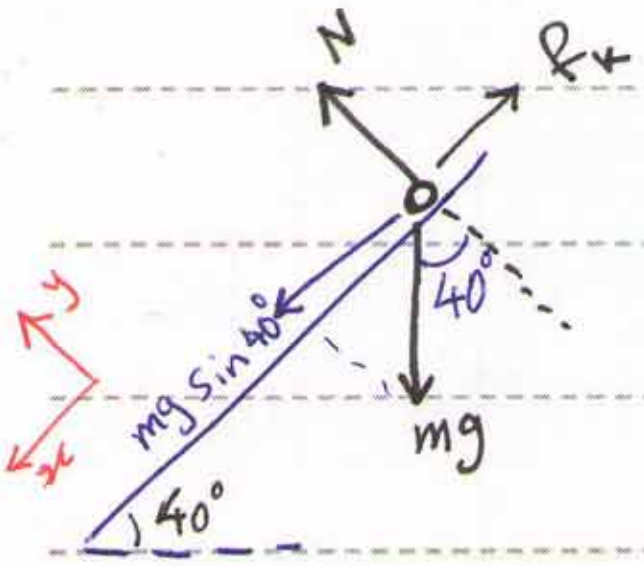

مثال: اسکی بازی روی سطحی با شیب 40 درجه در لحظه‌ی $t = 0\ (s)$ از حال سکون به راه می‌افتد و در لحظه‌ی $t = 2.58\ (s)$ از مقابل محل ثبت سرعت که 20 متر پایین‌تر است رد می‌شود، ضریب اصطکاک جنبشی بین برف و چوب اسکی را تعیین کنید، از

مقاومت هوا صرف نظر کنید:

$$\Delta x = \frac{1}{2} a t^2 + V_0 t$$

$$\Rightarrow 20 = \frac{1}{2} \times a \times (2.58)^2 + 0 \rightarrow \boxed{a = 6 \ \frac{m}{s^2}}$$

$$\sum F_x = m a_x$$

$$\sum F_y = 0 \rightarrow N = mg \cos 40^\circ \rightarrow N = mg \cos 40^\circ$$

$$\sum F_x = m a_x \rightarrow mg \sin 40^\circ - \underbrace{\mu_k N}_{f_k} = m a_x$$

$$\Rightarrow \cancel{m} g \sin 40^\circ - \mu_k \cancel{m} g \cos 40^\circ = \cancel{m} a$$

$$\Rightarrow 9.81 \times \sin 40 - \mu_k \times 9.81 \times \cos 40^\circ = 6 \Rightarrow \boxed{\mu_k = 0.04}$$

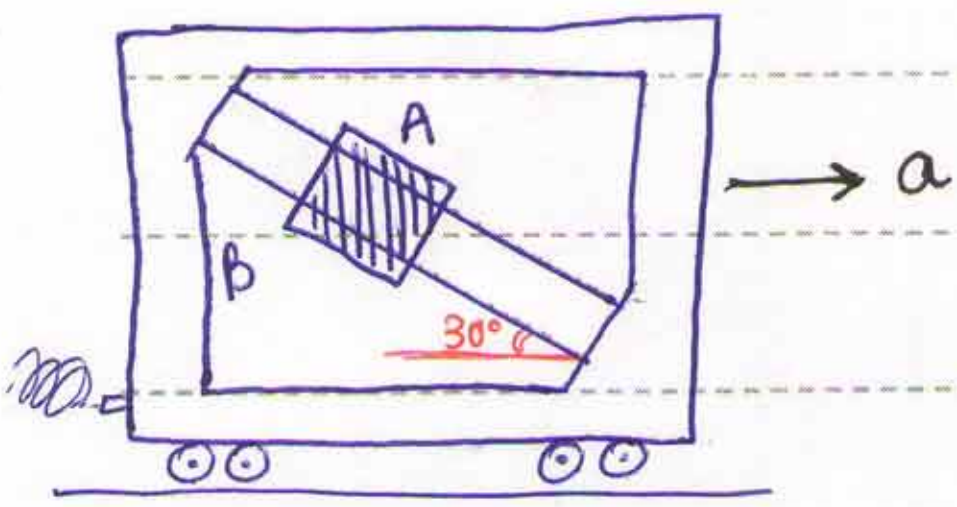

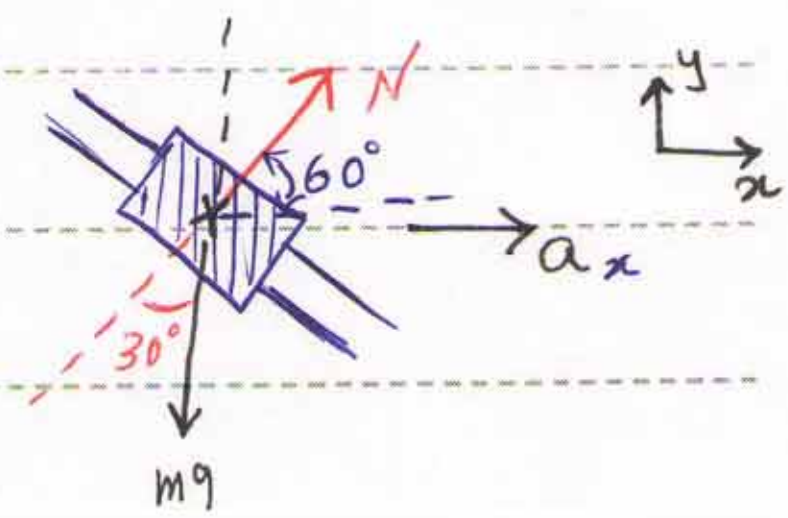

مثال در شکل مقابل قابی را نشان داده‌ایم که محور میخی B بطور مایل در آن نصب شده است، طوقه‌ی A می‌تواند آزادانه روی این محور بلغزد، قاب در صفحه‌ی قائم قرار دارد، برای آن که طوقه نسبت به محور حرکت نکند، شتاب افقی قاب چقدر باشد؟

$$\sum F_y = 0 \Rightarrow N \sin 60^\circ = mg \quad (1)$$

$$\sum F_x = m a_x \Rightarrow N \cos 60^\circ = m a_x \quad (2)$$

$$\frac{(1)}{(2)} \Rightarrow \frac{\cancel{N} \sin 60^\circ}{\cancel{N} \cos 60^\circ} = \frac{\cancel{m} g}{\cancel{m} a_x} \Rightarrow \operatorname{tg} 60^\circ = \frac{9.81}{a_x} \rightarrow \boxed{a_x = 5.66 \ \frac{m}{s^2}}$$

کار و انرژی :

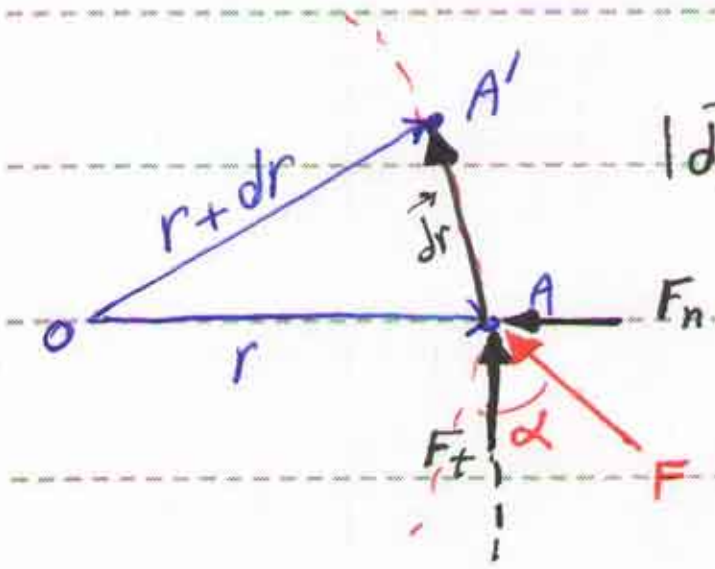

$|\vec{dr}| = ds$

$du = \vec{F}\cdot\vec{dr} = F\,ds\cos\alpha$

$\Rightarrow \boxed{du = F_t\,ds}$

$du \to N.m$ (ژول) (J) ، $F_t \to (N)$ ، $ds \to (m)$

$U = \int F_t\,ds = \int \vec{F}\cdot\vec{dr}$

اگر چند نیرو همزمان بر ذره اثر کند:

$du = (\vec{F_1}\cdot\vec{dr} + \vec{F_2}\cdot\vec{dr} + \dots) = (\vec{F_1} + \vec{F_2} + \dots)\cdot dr$

$\Rightarrow du = \sum \vec{F}\cdot\vec{dr}$

$U = \int \vec{F}\cdot\vec{dr} = \int m\vec{a}\cdot\vec{dr} \xrightarrow[a_t ds = v\,dv]{\vec{a}\cdot\vec{dr} = a_t ds} U = \int_1^2 m v\,dv$

$\Rightarrow U = \frac{1}{2}mv_2^2 - \frac{1}{2}mv_1^2 \xrightarrow{T = \frac{1}{2}mv^2}$ انرژی جنبشی $\boxed{U = \Delta T}$

U: کار انجام شده توسط نیرو های خارجی

ΔT: تغییرات انرژی جنبشی

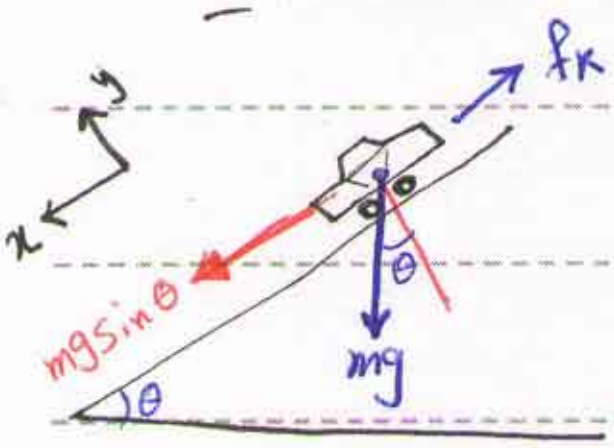

مثال اتومبیلی در سرازیری یک جاده با شیب ۱۰ درصد، با سرعت ۵۰ کیلومتر بر ساعت حرکت کرده و ناگهان ترمز می‌کند، اگر پس از طی مسافت ۱۵ متر متوقف گردد، ضریب اصطکاک بین چرخ‌ها و سطح جاده را محاسبه کنید؟

$U = \Delta T$

$du = F_t\,ds$

$\Rightarrow (mg\sin\theta - \mu_k N)\times S = \frac{1}{2}m(\cancel{v^2}^{\,0} - v_0^2)$

$\sum F_y = 0 \Rightarrow N = mg\cos\theta$

$V_0 = 50\,\frac{km}{h} = \frac{50}{3.6} = 13.89\,\frac{m}{s}$

$\Rightarrow \cancel{m}g\sin\theta - \mu_k \cancel{m}g\cos\theta = -\frac{1}{2}\cancel{m}V_0^2$

$\Rightarrow \theta = tg^{-1}(0.1) = 5.71^\circ$

بنابراین: $9.81 \times (\sin 5.71^\circ - \mu_k \times \cos 5.71^\circ) = -\frac{1}{2} \times 13.89^2$

$\Rightarrow \boxed{\mu_k = 0.759}$ همچنین از روش قانون دوم نیوتن نیز قابل حل است.

* انرژی پتانسیل گرانشی:

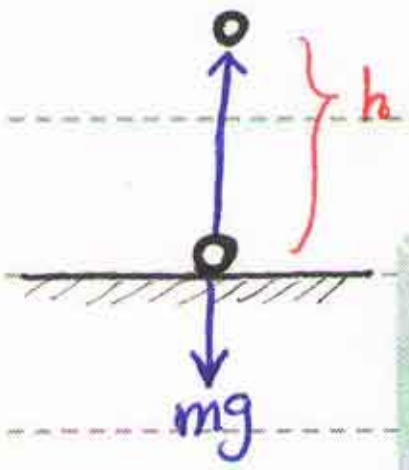

انرژی پتانسیل گرانشی $\rightarrow V_g = mgh$

سطح مبنا
$(V_g = 0)$

تغییرات انرژی پتانسیل گرانشی $\leftarrow \Delta V_g = mgh_2 - mgh_1 = mg\Delta h$

$\boxed{U = -\Delta V_g = -mg\Delta h}$

کار انجام شده توسط نیروی جاذبه

* انرژی پتانسیل الاستیک:

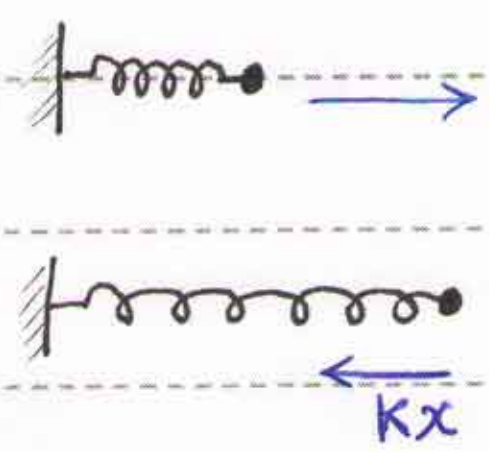

انرژی پتانسیل الاستیک — ثابت فنر

$V_e = \int_0^x kx\,dx = \frac{1}{2}kx^2$

$\Delta V_e = \frac{1}{2}k(x_2^2 - x_1^2)$

تغییرات انرژی پتانسیل الاستیک

کار انجام شده توسط فنر $\longrightarrow$ $\boxed{U = -\Delta V_e}$

$U = \Delta T$

$U - \Delta V_g - \Delta V_e = \Delta T \longrightarrow \boxed{U = \Delta T + \Delta V_g + \Delta V_e}$

کار نیروهای خارجی — تغییرات انرژی جنبشی — تغییرات انرژی پتانسیل گرانشی — تغییرات انرژی پتانسیل الاستیک

$T + V_g + V_e = E \Longrightarrow \boxed{U = \Delta E}$

انرژی مکانیکی

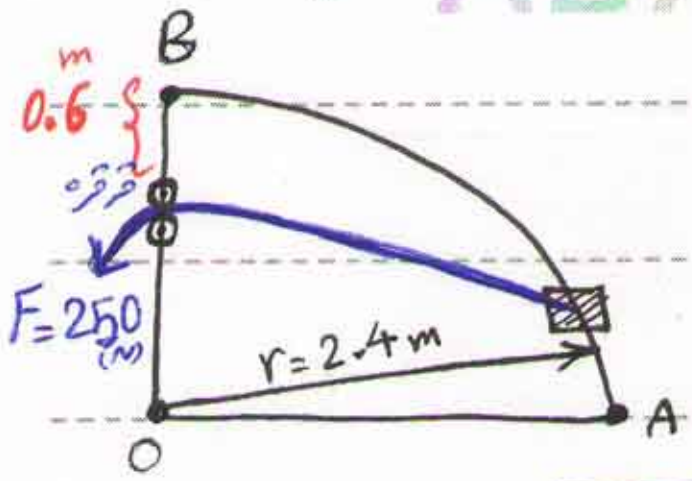

مثال: لغزنده‌ای به جرم $10\,(kg)$ آزادانه در امتداد میله‌ی راهنمای خمیده می‌لغزد (میله AB). لغزنده از حالت سکون در نقطه‌ی A در اثر نیروی کششی ثابت $250\,(N)$ حرکت می‌کند، سرعت لغزنده در نقطه‌ی B چقدر است؟ ($l_1 = 3\,(m)$ طول اولیه‌ی طناب)

$U = \Delta T + \Delta V_g + \cancelto{0}{\Delta V_e}$

$\Longrightarrow F \times \Delta l = \frac{1}{2} m (V_B^2 - V_A^2) + mg\Delta h$

$\Longrightarrow 250 \times 2.4 = \frac{1}{2} \times 10 \times V_B^2 + 10 \times 9.81 \times \overset{\Delta h}{2.4}$

$\Delta l = 3 - 0.6 = \boxed{2.4}$

$\Longrightarrow \boxed{V_B = 8.54\,(\frac{m}{s})}$

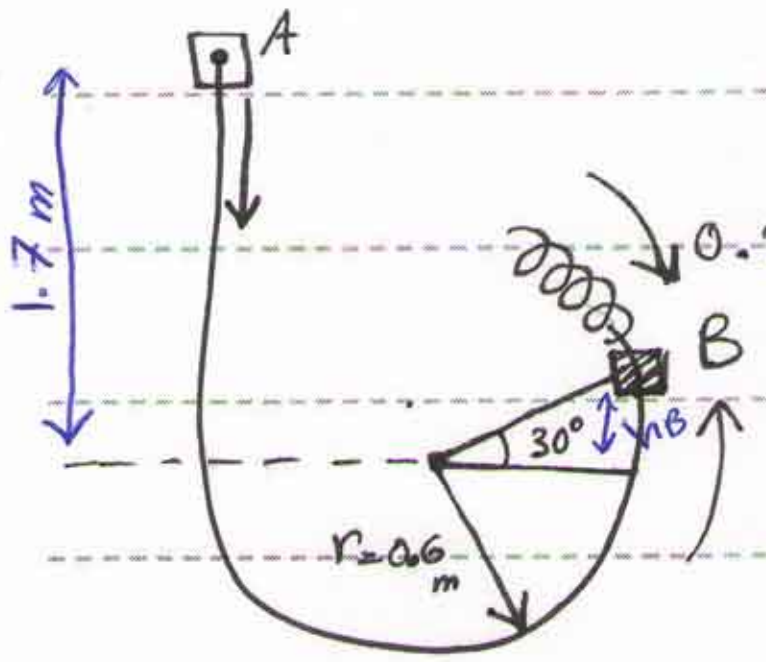

مثال: مهره P به جرم $0.9\,kg$ از نقطه‌ی A در بالای میله رها شده و در امتداد میله‌ی بدون اصطکاک می‌لغزد و باعث فشردگی فنر B می‌گردد، نیروی عکس العمل N بین میله و مهره را در لحظه‌ی نشان داده شده که فنر $0.2\,m$ فشرده شده، حساب کنید؟

فشردگی فنر

و $\left(K = 450 \frac{N}{m}\right)$ است.

$$U = \Delta T + \Delta V_g + \Delta V_e$$

$U = 0$ چون نیرویی به جسم اعمال نشده است

$$\Delta T = \frac{1}{2} m (V_B^2 - \cancel{V_A^2}) = \frac{1}{2} \times 0.9 \times V_B^2 = 0.45\, V_B^2$$

$$\Delta V_g = mg\Delta h = mg(h_B - h_A) = mg(0.6 \times \sin 30 - 1.7) =$$

$$\rightarrow \Delta V_g = -12.36 \ (j)$$

$$\Delta V_e = \frac{1}{2} K (x_2^2 - \cancel{x_1^2}) = \frac{1}{2} \times 450 \times (0.2)^2 \Rightarrow \Delta V_e = 9 \ (j)$$

بنابراین $\longrightarrow$ $0.45\, V_B^2 + (-12.36) + 9 = 0 \rightarrow V_B = 2.73 \left(\frac{m}{s}\right)$

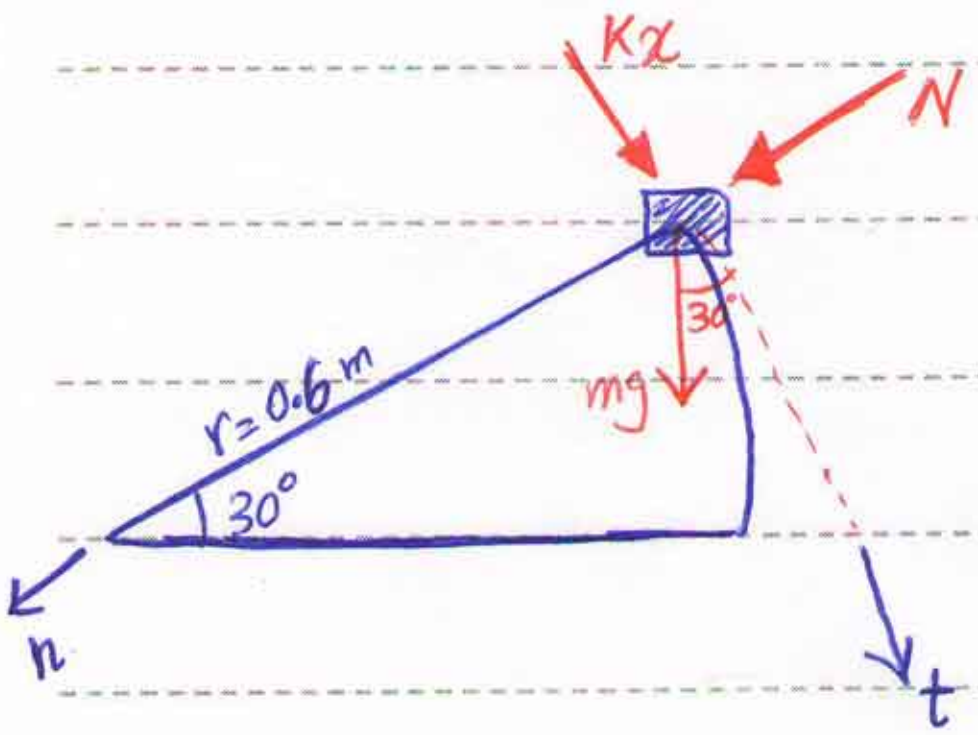

$$\Sigma F_n = m a_n \Rightarrow (N + mg\sin 30^\circ) = m\frac{V_B^2}{r}$$

$$\Rightarrow N + 0.9 \times 9.81 \times \sin 30^\circ = 0.9 \times \frac{2.73^2}{0.6}$$

$$\rightarrow N = 6.76 \ (N)$$

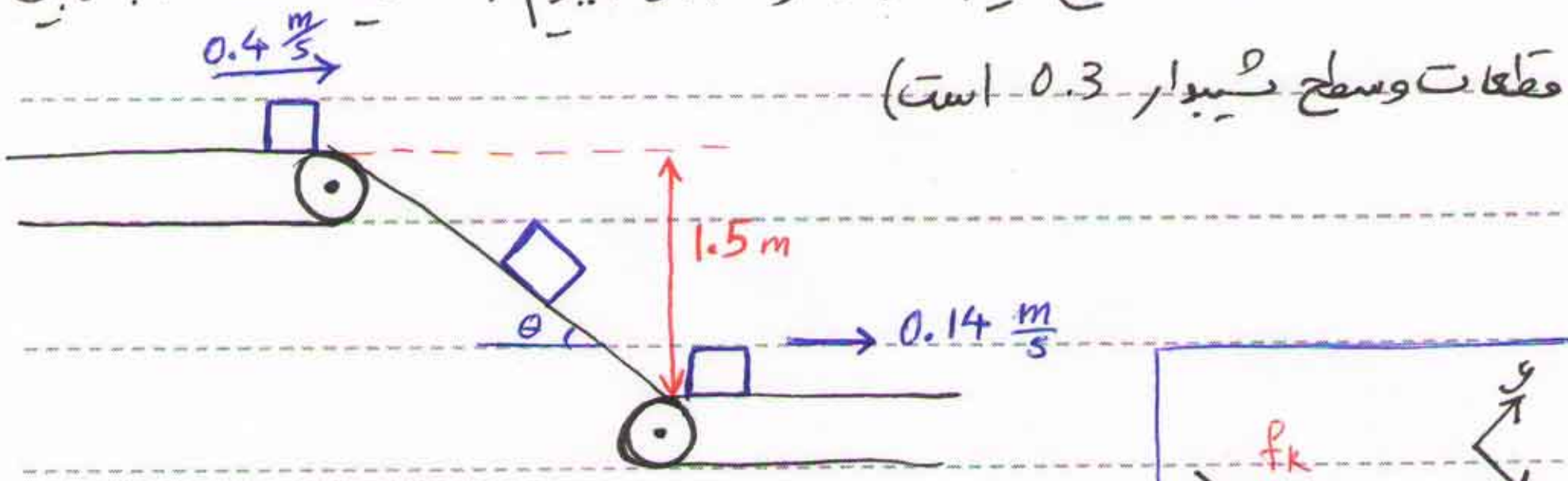

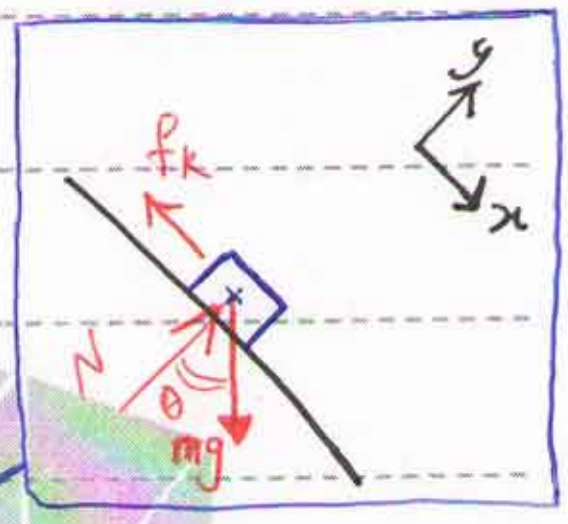

مثال: در شکل داده شده طرح یک سیستم نقاله را نشان داده ایم، نوار نقاله بالایی قطعات فلزی کوچک را با سرعت $0.4 \frac{m}{s}$ به سطح شیبدار می‌رساند، نوار نقاله‌ی پایینی

با سرعت $0.14\ \frac{m}{s}$ حرکت می‌کند، می‌خواهیم که قطعات بدون لغزش به این نوار منتقل شوند، زاویه‌ی سطح شیب دار را چقدر باید بگیریم؟ ضریب اصطکاک جنبشی بین قطعات و سطح شیبدار 0.3 است)

$$U = \Delta T + \cancel{\Delta V_g} + \cancel{\Delta V_e}$$

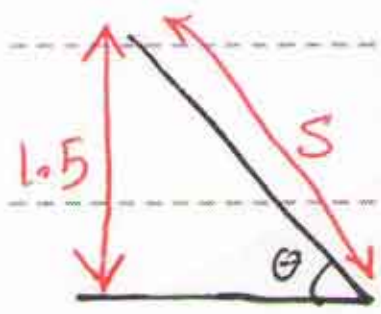

روی سطح شیبدار — فنر نداریم

$$\sum F_y = 0 \rightarrow N = mg\cos\theta$$

$$\Rightarrow (mg\sin\theta - \underbrace{\mu_k N}_{f_k}) \times S = \frac{1}{2} m (v_2^2 - v_1^2) \Rightarrow$$

$$\cancel{m} g \times (\sin\theta - \mu_k \cos\theta) \times S = \frac{1}{2} \cancel{m} (v_2^2 - v_1^2)$$

$$\rightarrow \sin\theta = \frac{1.5}{S} \rightarrow S = \frac{1.5}{\sin\theta}$$

$$\Rightarrow g(\sin\theta - 0.3 \times \cos\theta) \times \frac{1.5}{\sin\theta} = \frac{1}{2} \times (0.14^2 - 0.4^2)$$

$$\rightarrow tg\,\theta = 0.2986 \Rightarrow \boxed{\theta = 16.62^\circ}$$